EL NUMERO DIEZ

- *Dibuja en el recuadro diez elementos.*
- *Repasa por las líneas punteadas el número diez, siguiendo las flechas.*
- *Escribe el número diez en los casilleros en blanco.*

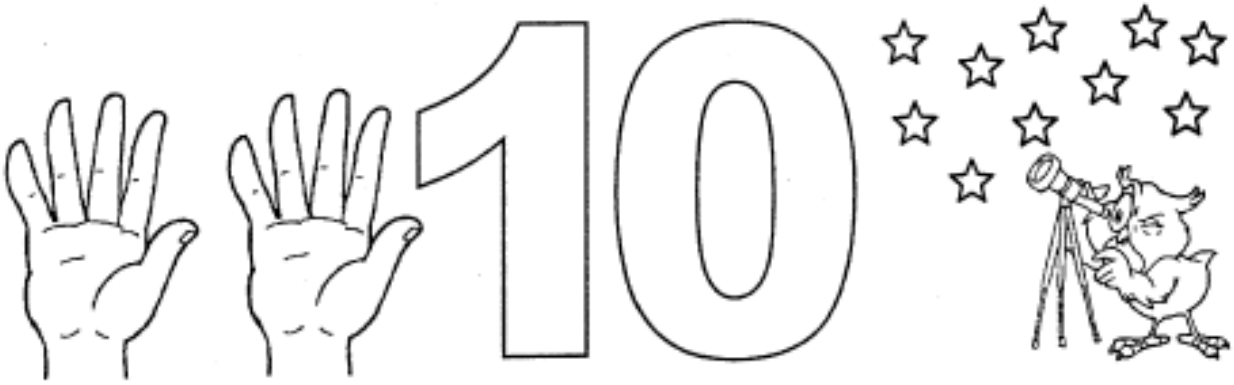

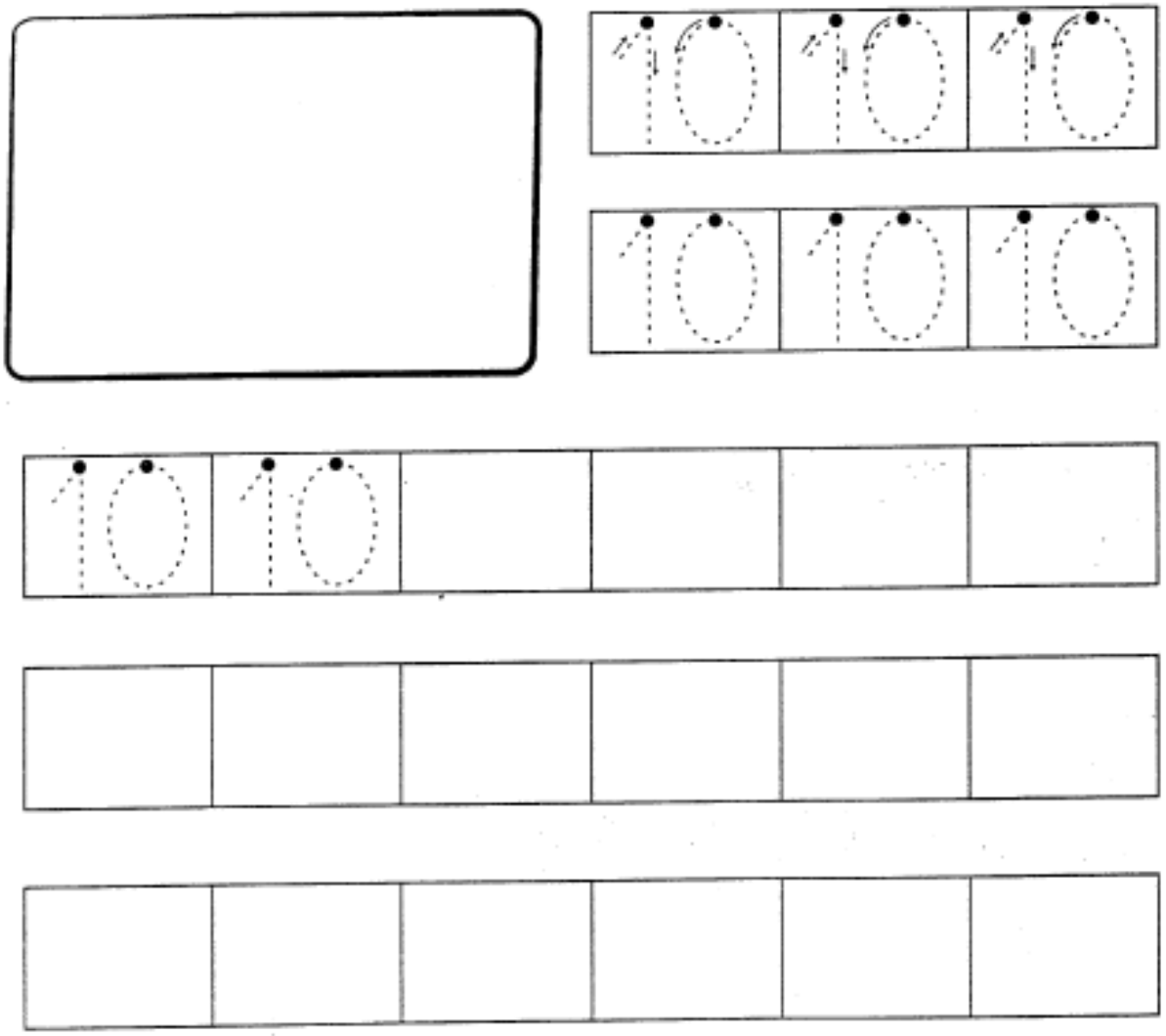

- *Ahora completamos las secuencias.*

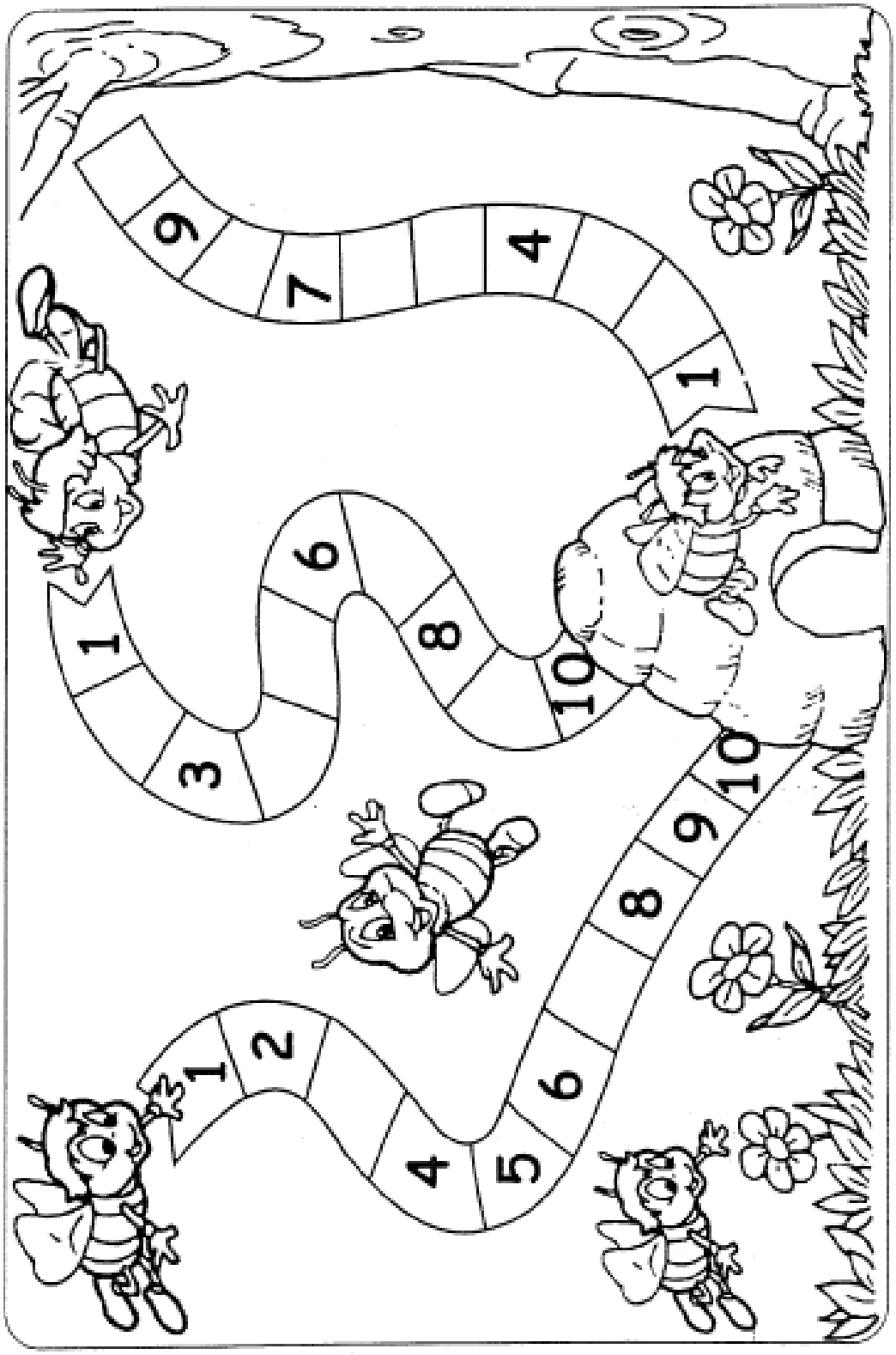

- *Seguimos completando la secuencia.*

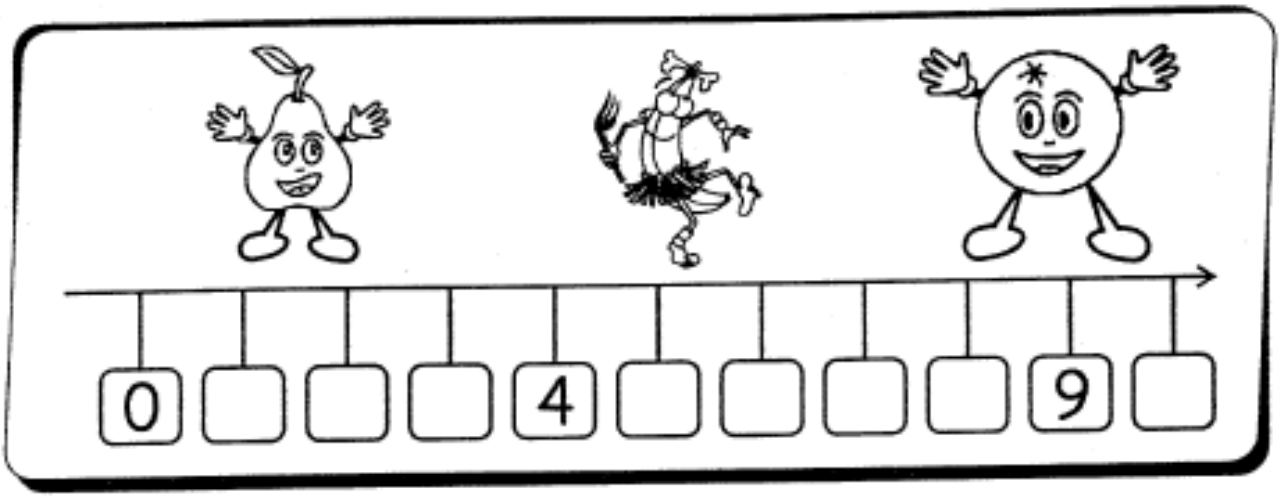

✪ ✎ los números completando la recta numérica.

✪ ✎ el número posterior.

6 _____

9 _____

7 _____

2 _____

8 _____

5 _____

✪ ✎ el número anterior.

_____ 6

_____ 9

_____ 7

_____ 2

_____ 8

_____ 5

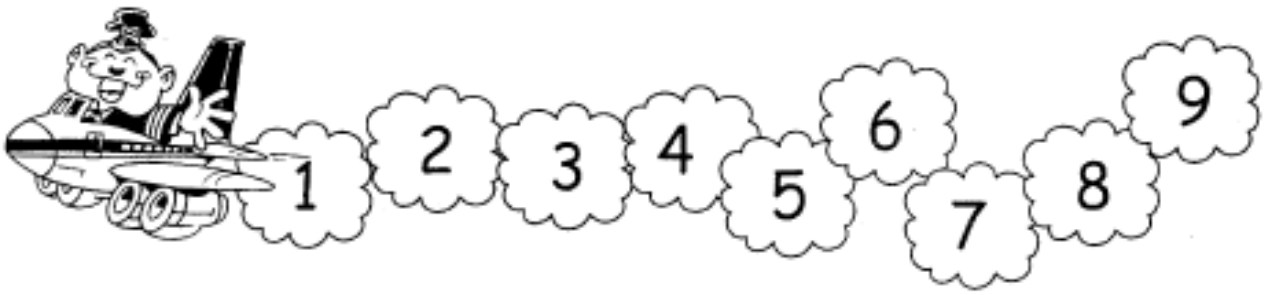

- *Seguimos aprendiendo los números ascendentes y descendentes.*

1	2					7		
		3					8	
				5				

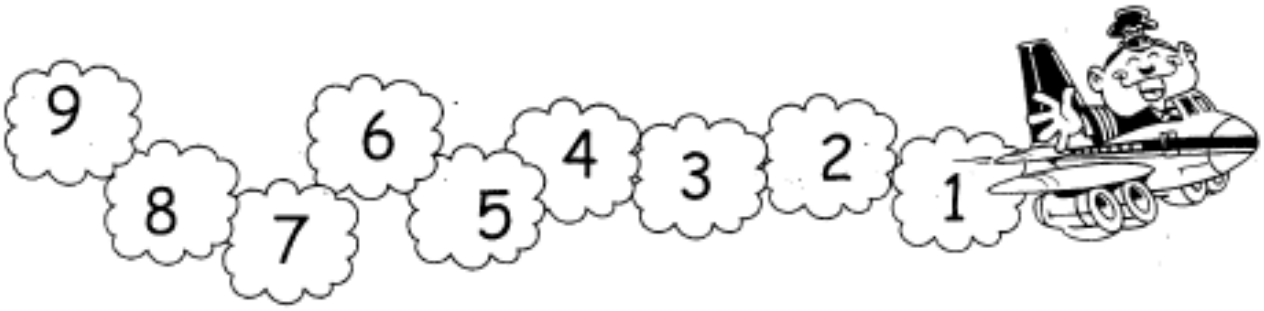

9							2	
9			6					
	8				4			1

- *Colorea cada decena de cada animalito.*

D	U
1	0

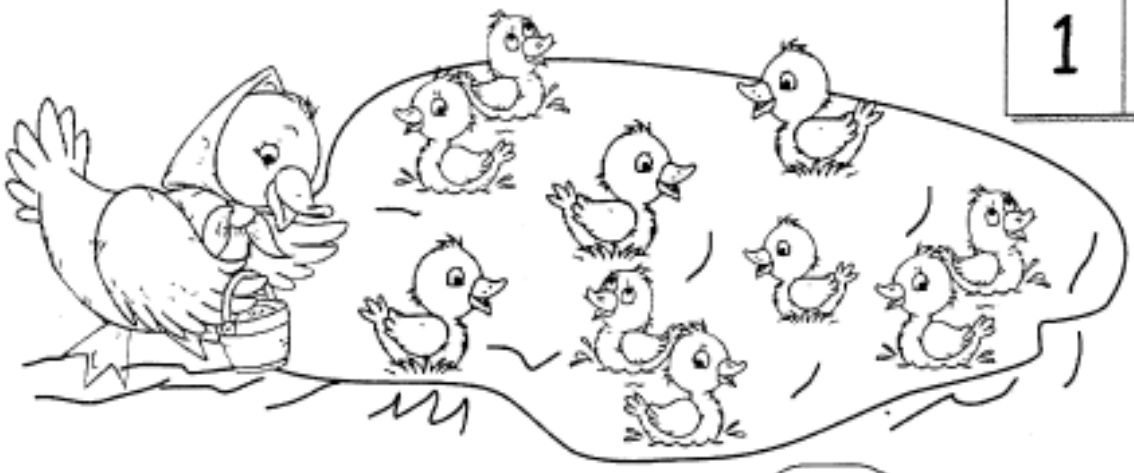

Dentro de la laguna hay ____ patitos.

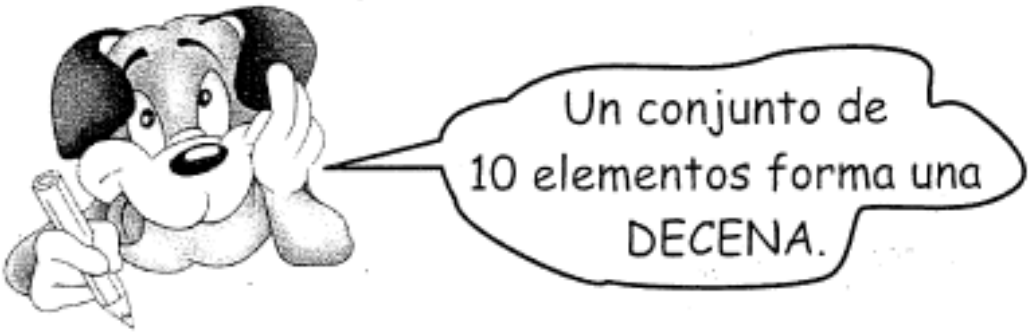

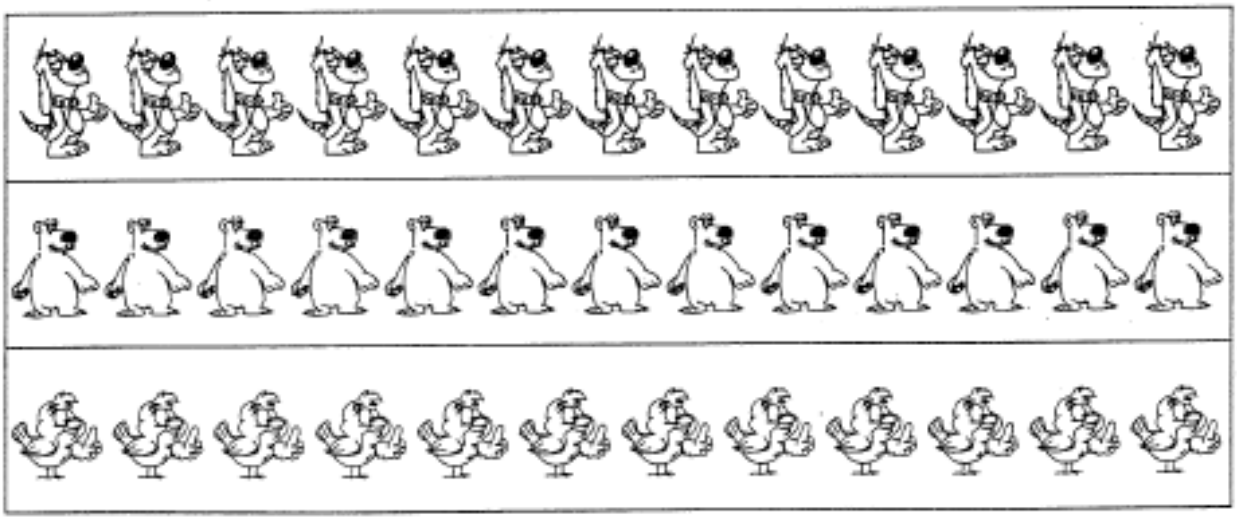

- *Encierra en una cuerda diez elementos.*
- *Escribe en el casillero el número que corresponde al conjunto formado.*

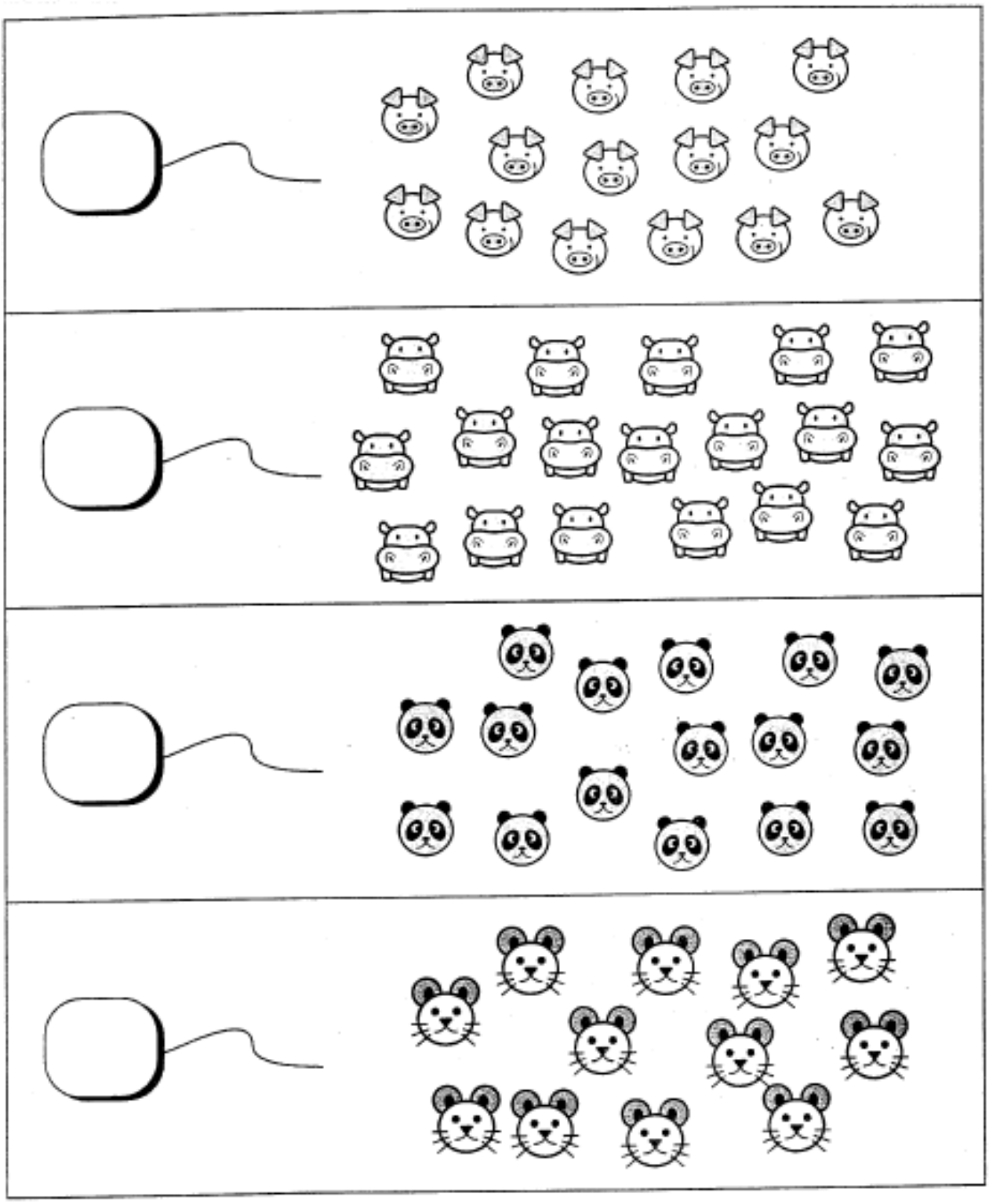

- *Marca con una x la fila que tenga diez elementos.*

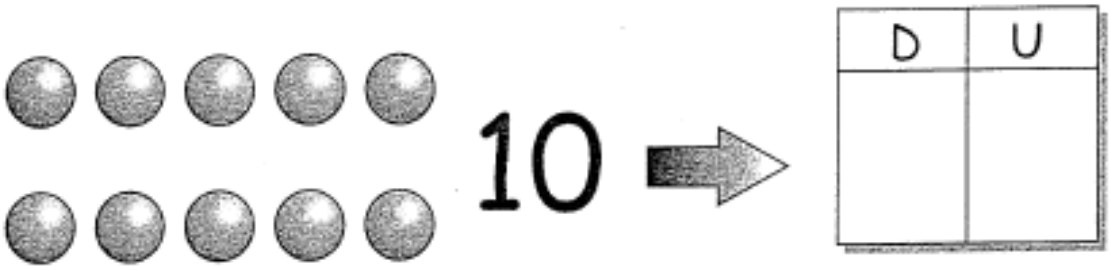

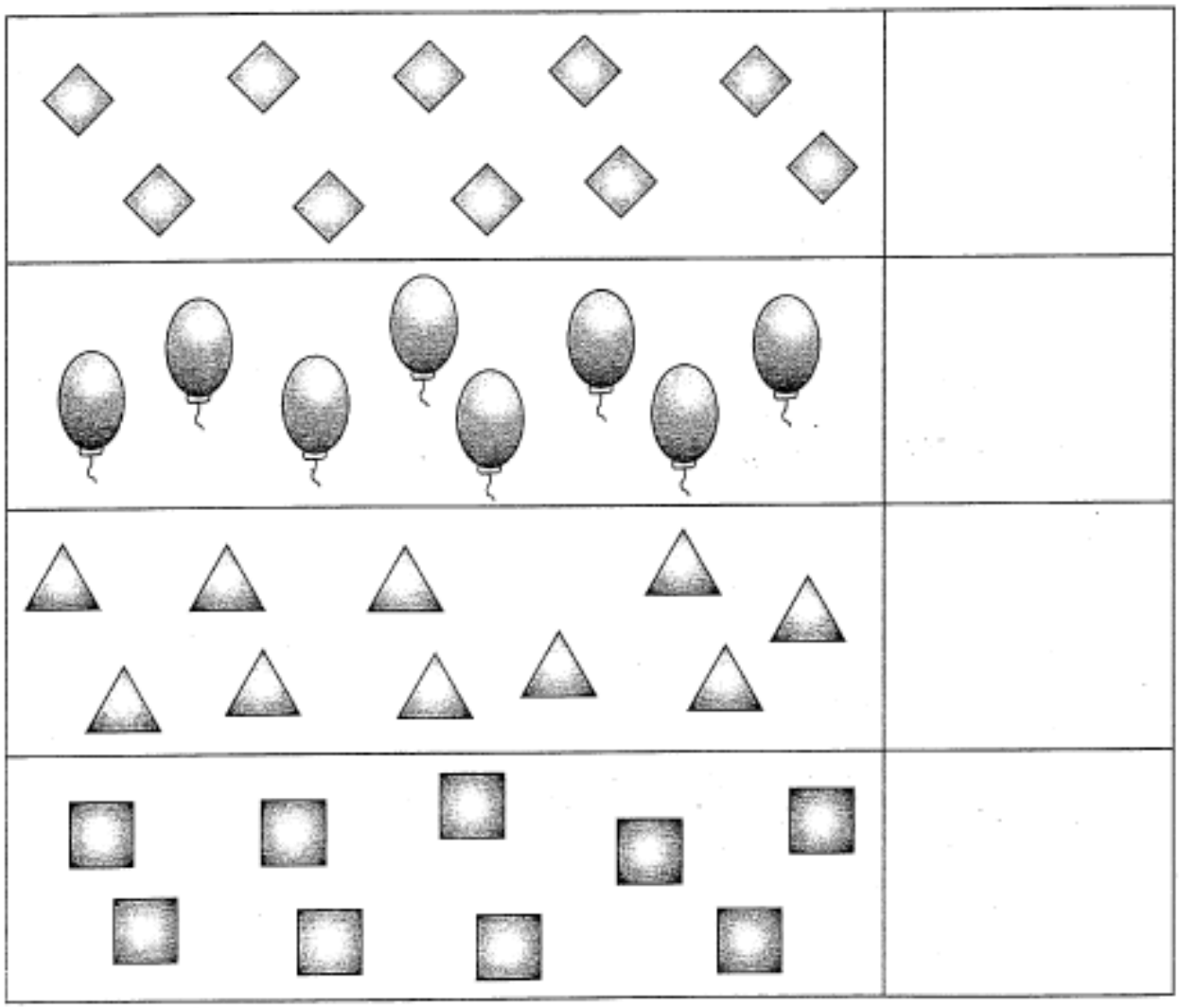