EL NUMERO QUINCE

- *Cuenta las bolitas del ábaco.*
- *Ubica el número quince en el tablero posicional; y luego colorea el número quince.*
- *Repasa por las líneas punteadas el número quince.*
- *Escribe el número quinto en los casilleros vacíos.*

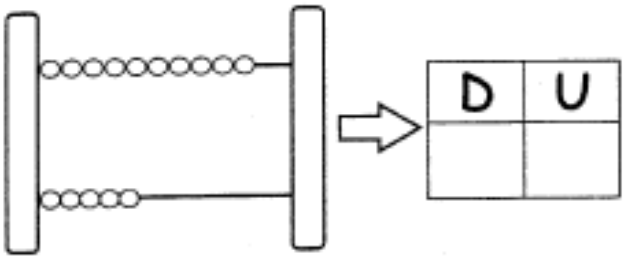

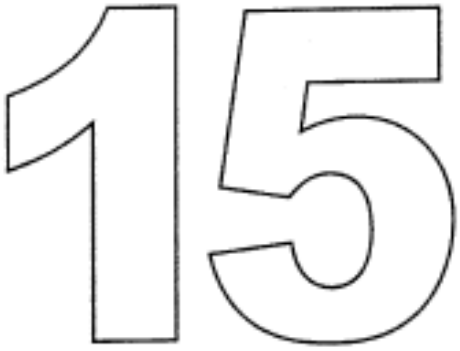

10 + 5 = 15

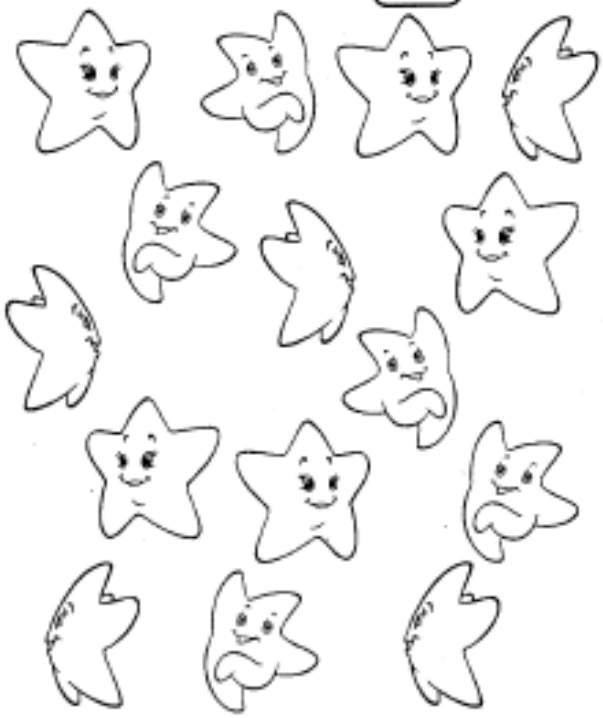

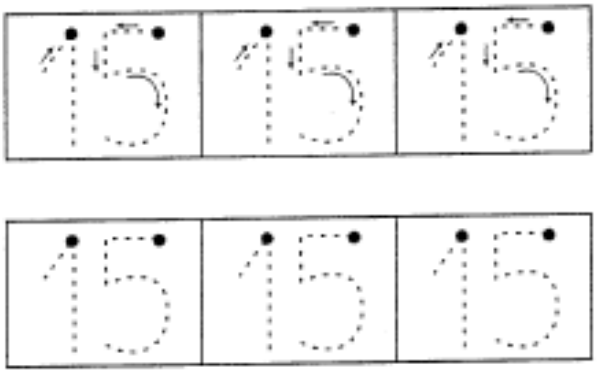

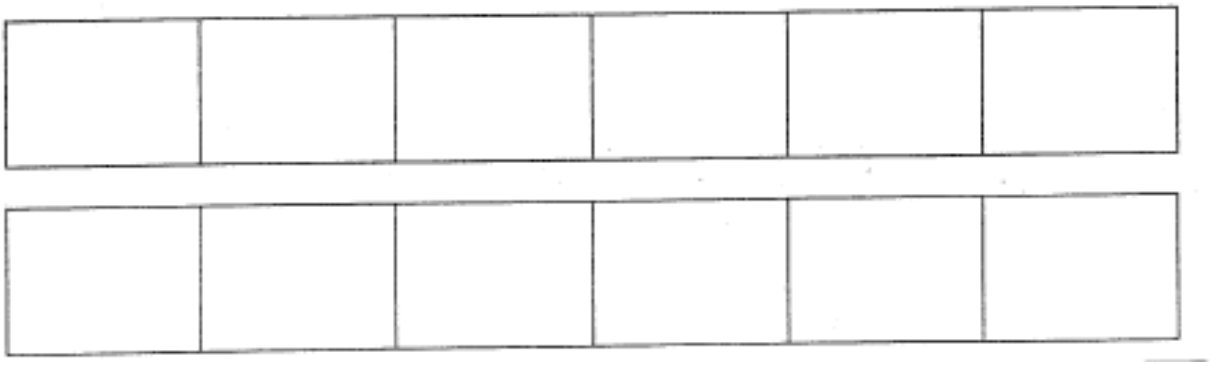

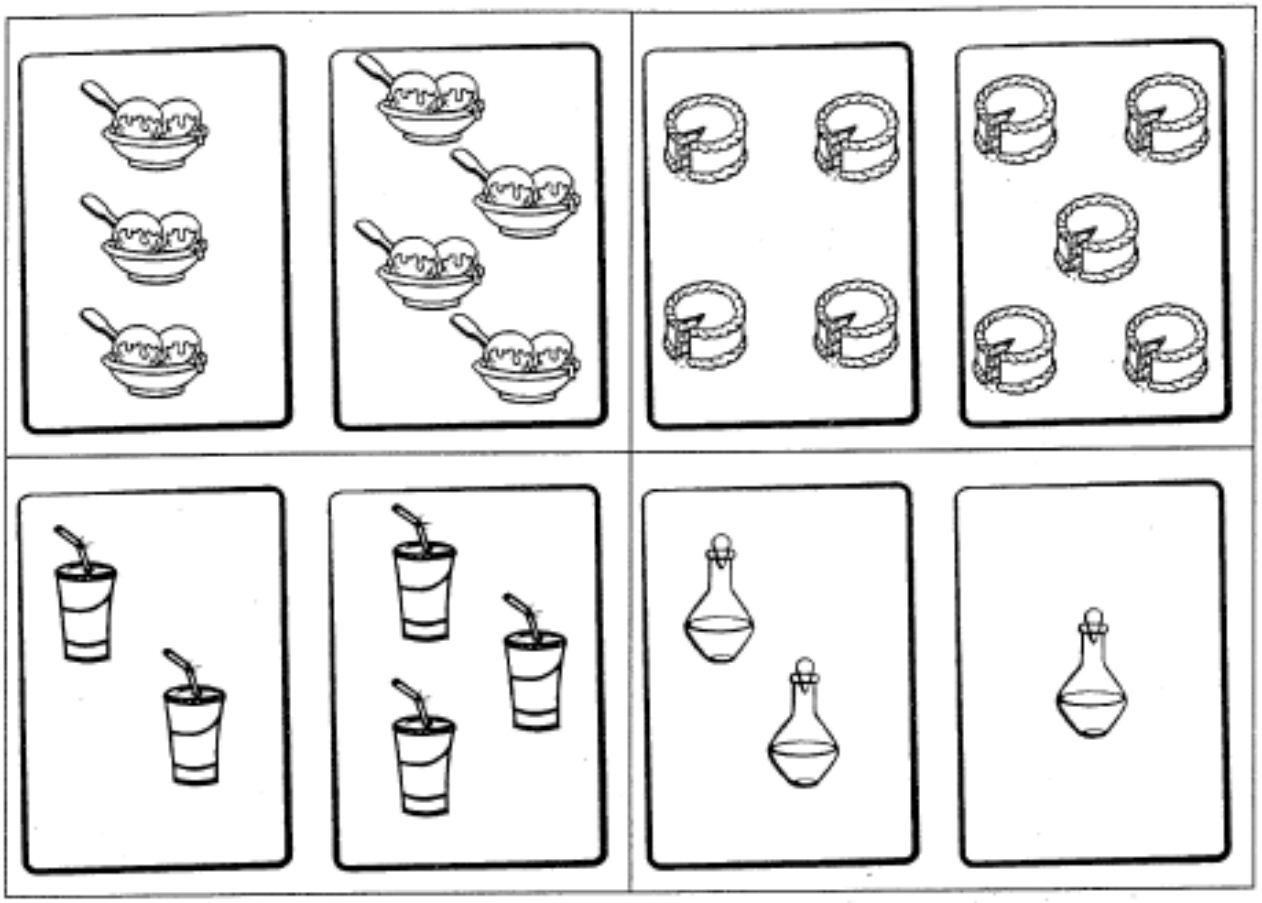

- *En cada ejercicio, compara cantidades y pinta el grupo que tenga más elementos.*

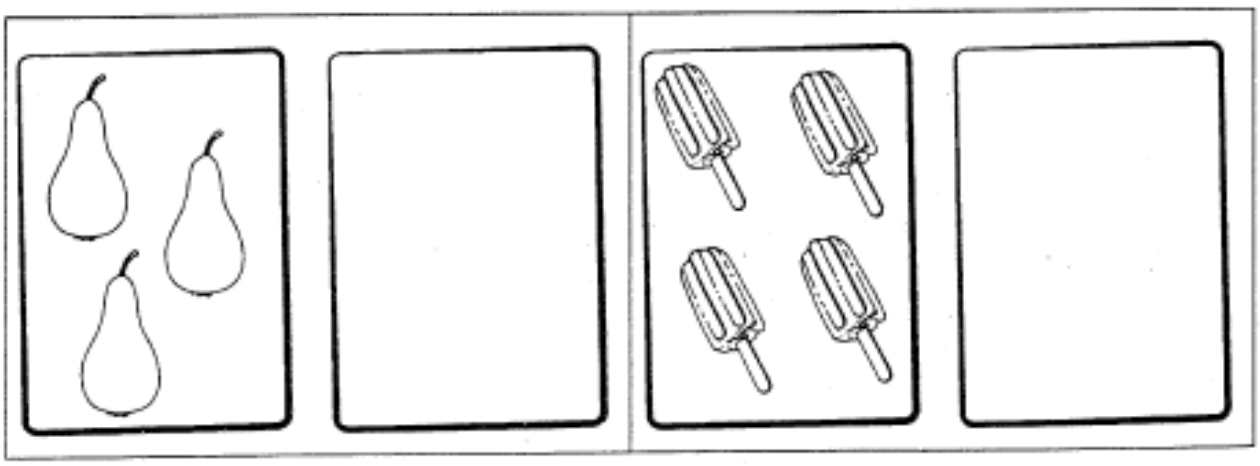

- *Dibuja más peras y chupetes en los espacios vacíos.*

- *Compara y pinta los conjuntos que tienen menos elementos, en cada recuadro.*
- *Dibuja menos plátanos y hojas en los conjuntos vacíos.*

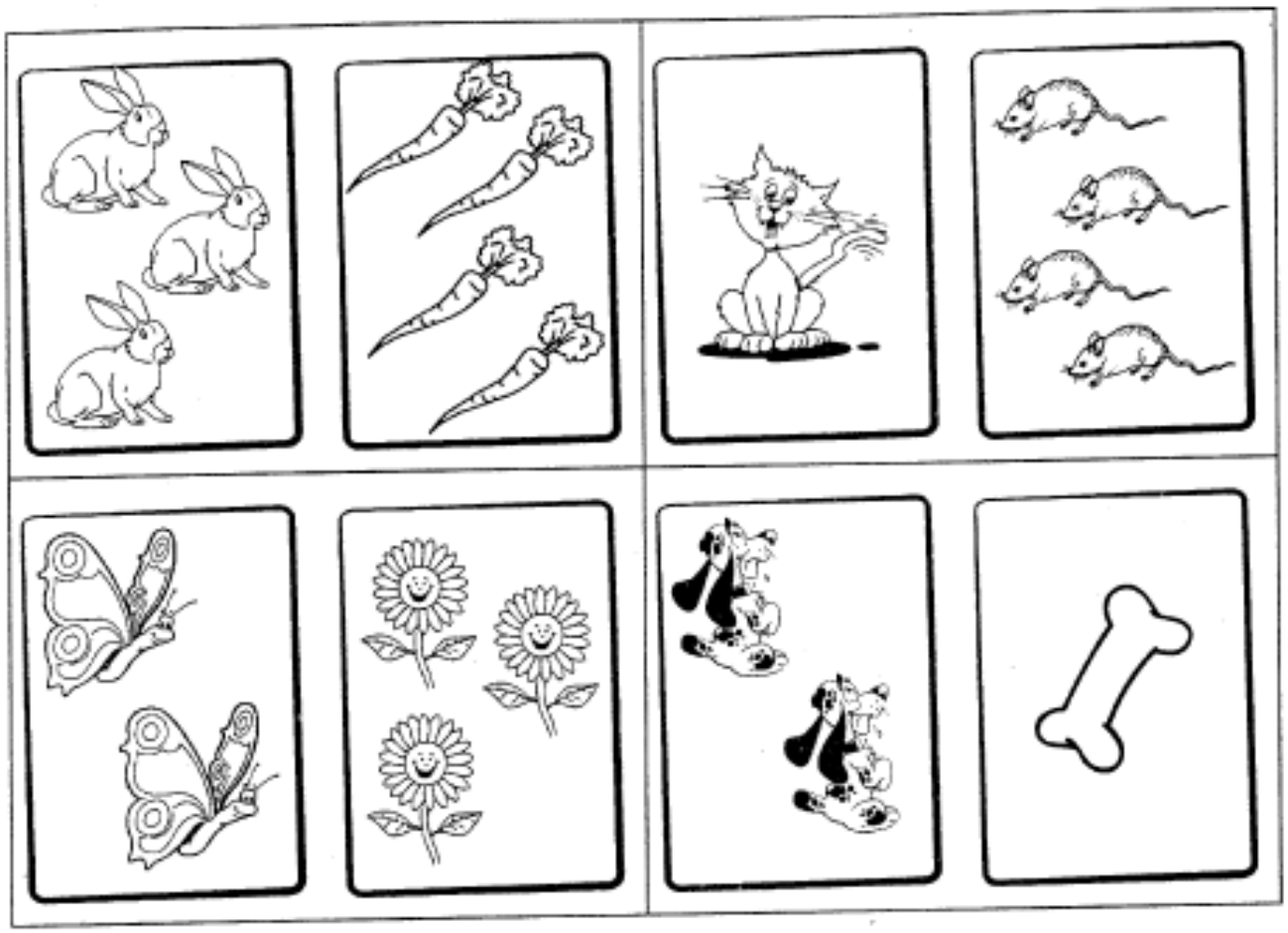

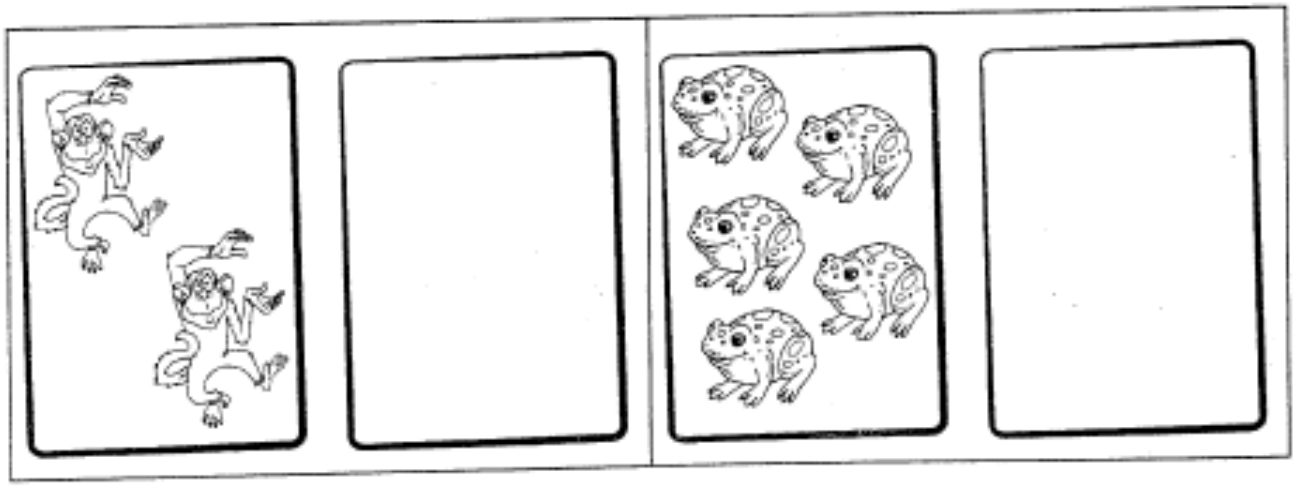

- *Escribe y cuenta en los recuadros el número correspondiente.*

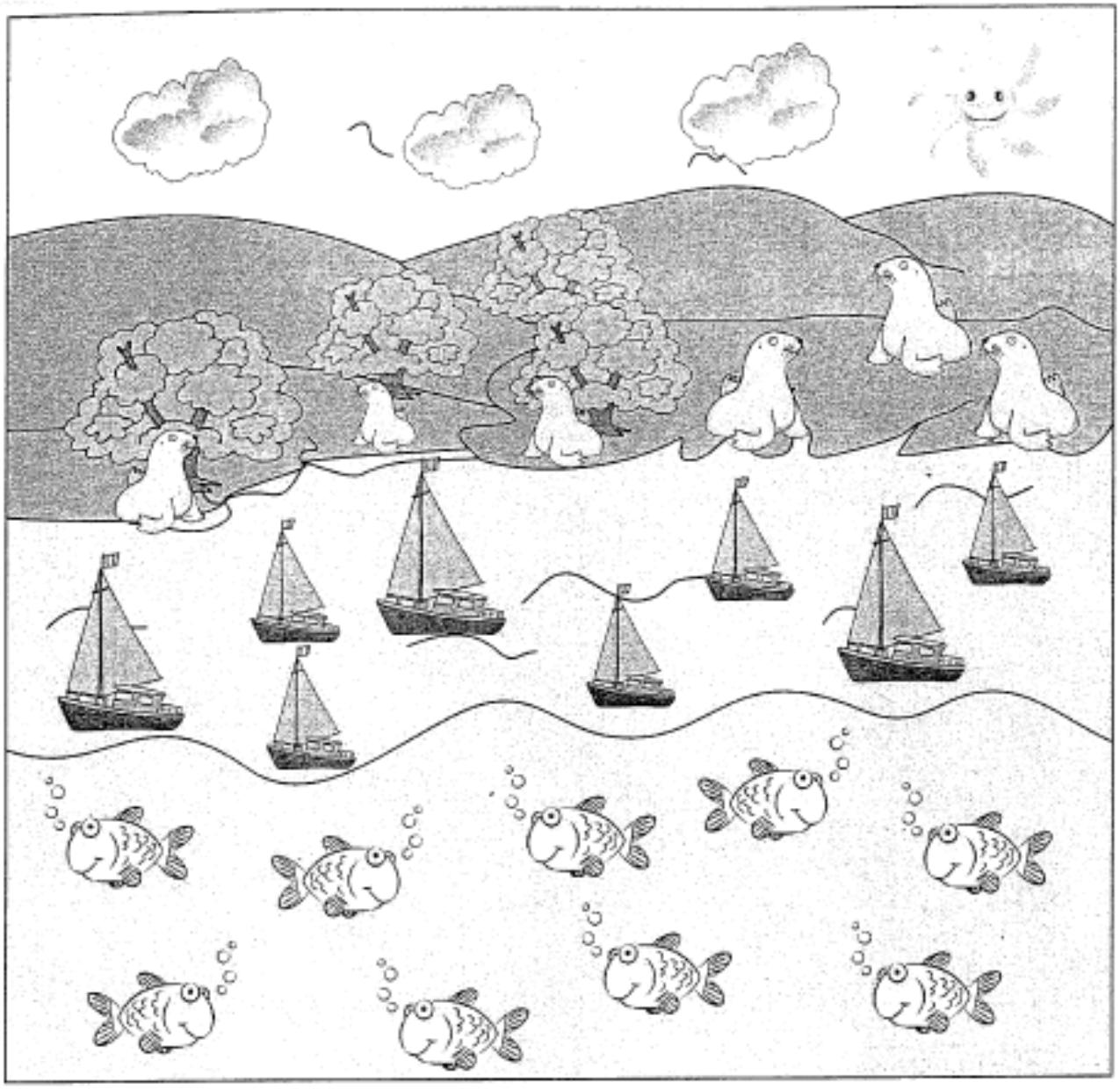

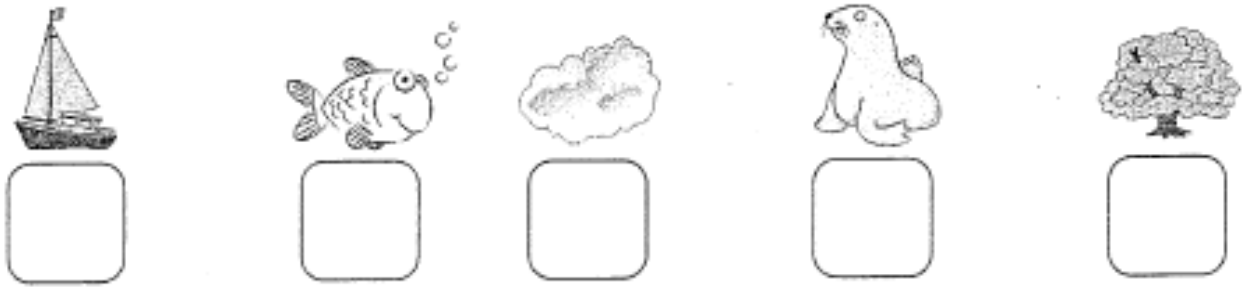