FICHAS EDUCATIVAS

5 AÑOS MATEMÁTICA

EL NUMERO 26

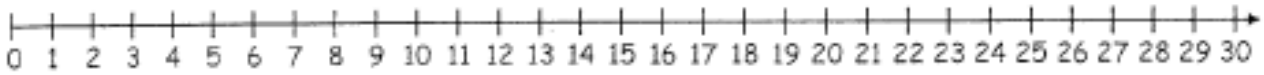

- *Decodifica el número 26, luego ubica en el tablero posicional.*
- *Salta en la recta numérica hasta el número 26.*
- *Escribe el número 26*

26 .....

D	U

26 — veintiséis

- *Dibuja más círculos en el conjunto del lado derecho.*
- *Dibuja menos triángulos en el conjunto del lado derecho.*
- *Dibuja igual cantidad de rectángulos en el conjunto del lado derecho.*

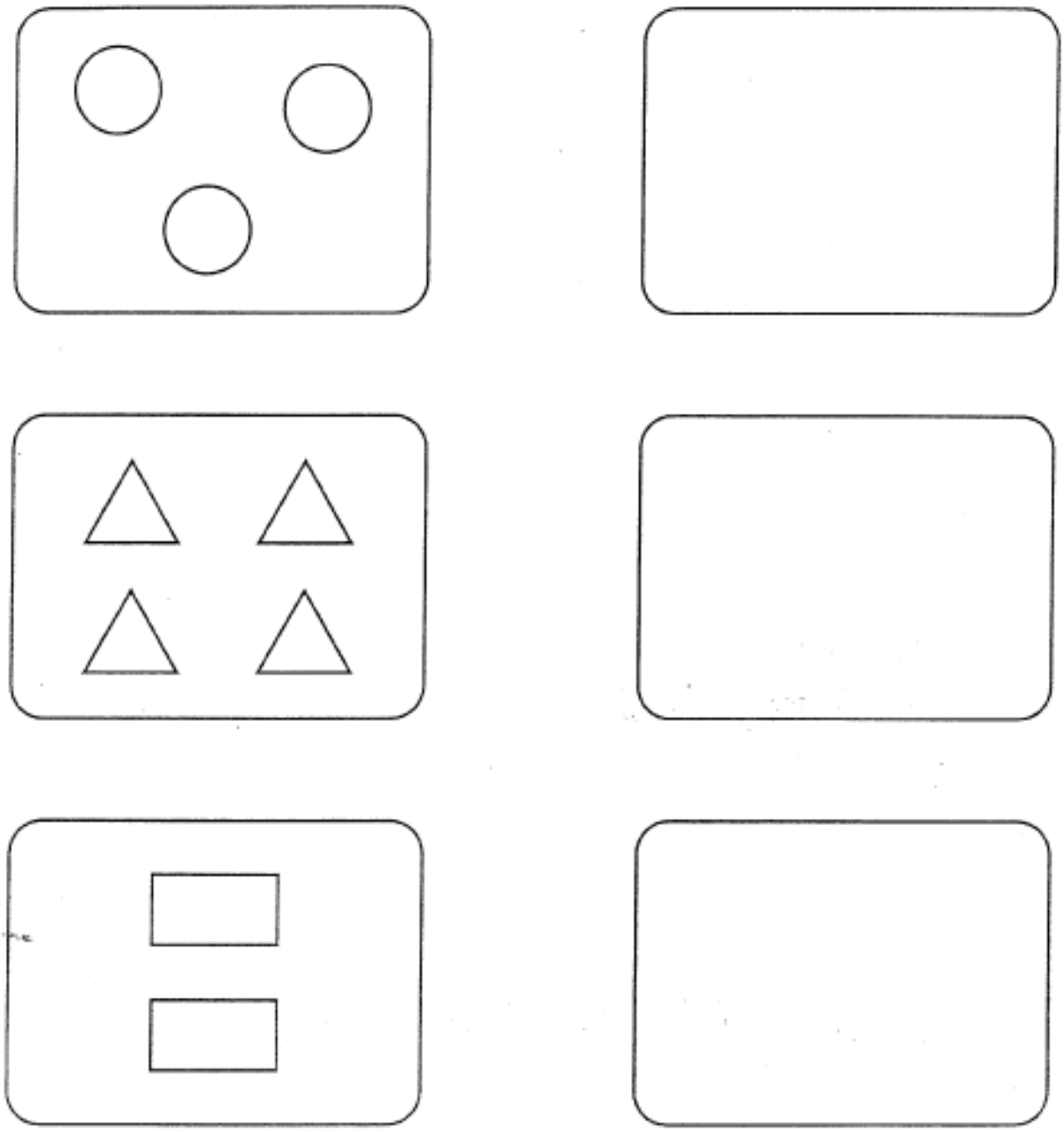

- *Resuelve las siguientes ilustraciones de uno más o uno menos.*

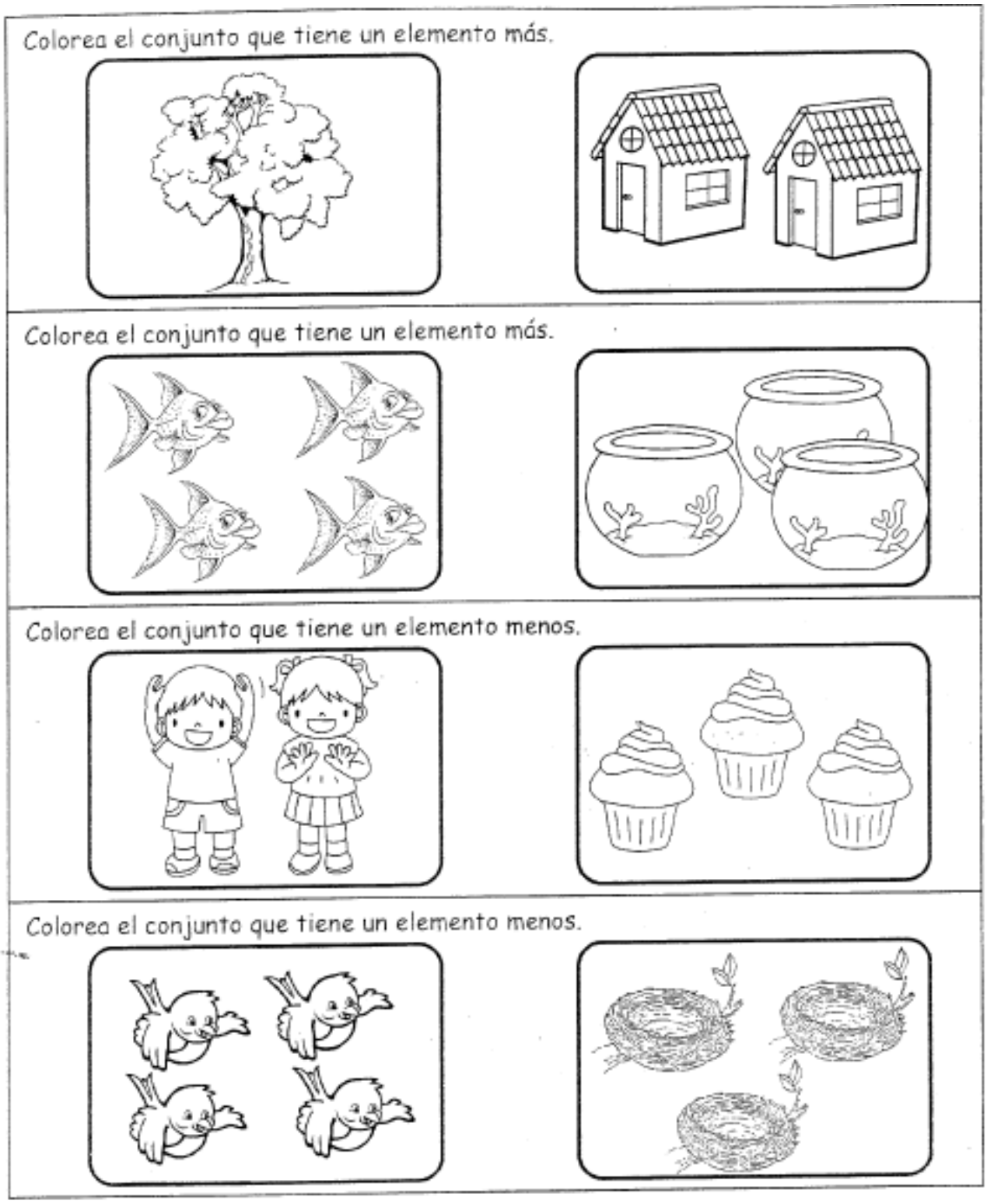