MAS CONTEO DE FIGURAS

- *Cuenta las figuras y colorea el resultado.*

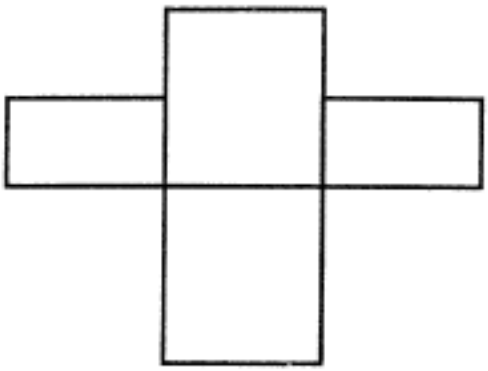

¿Cuántos ▭ hay?

▭ = _____

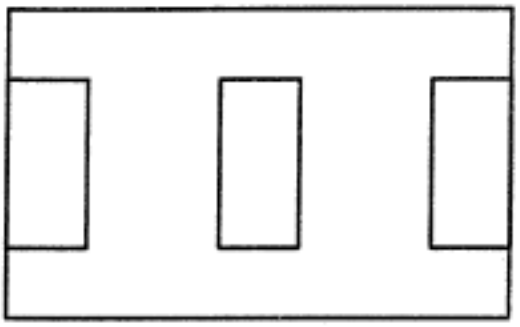

¿Cuántos ▭ hay?

▭ = _____

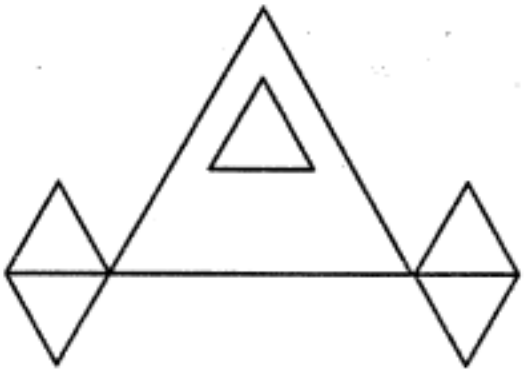

¿Cuántos △ hay?

△ = _____

- *En cada fila marca con una x la respuesta que corresponde.*

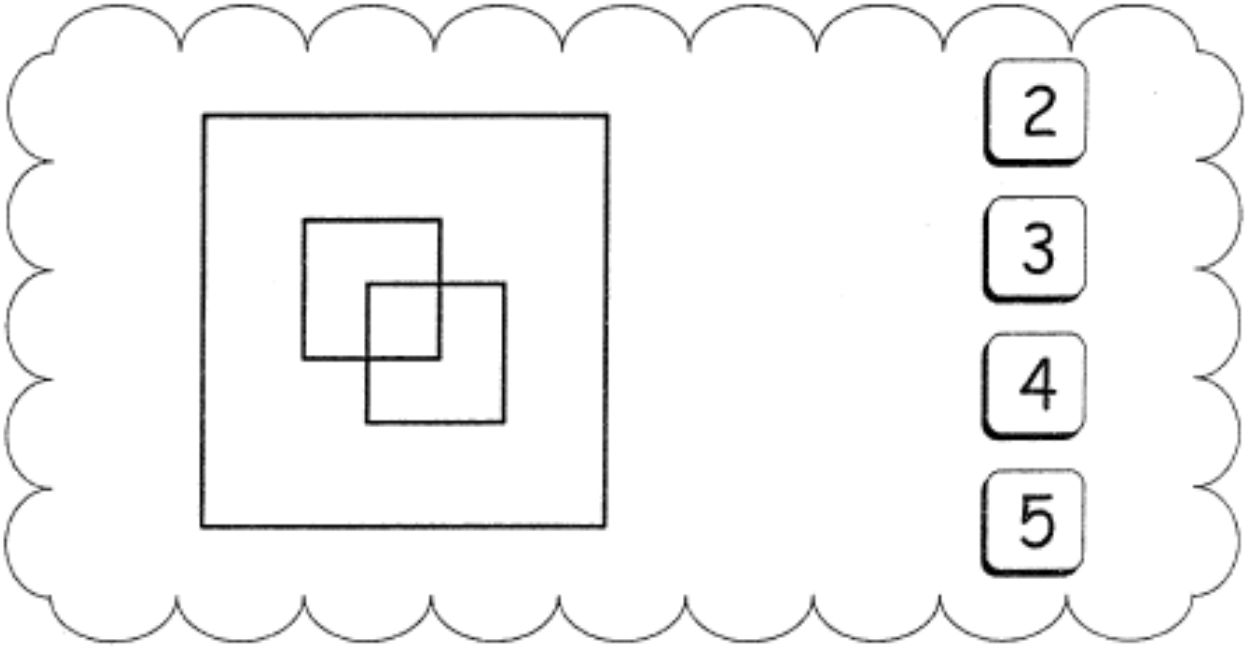

• ¿Cuántos cuadrados identificas en la figura?

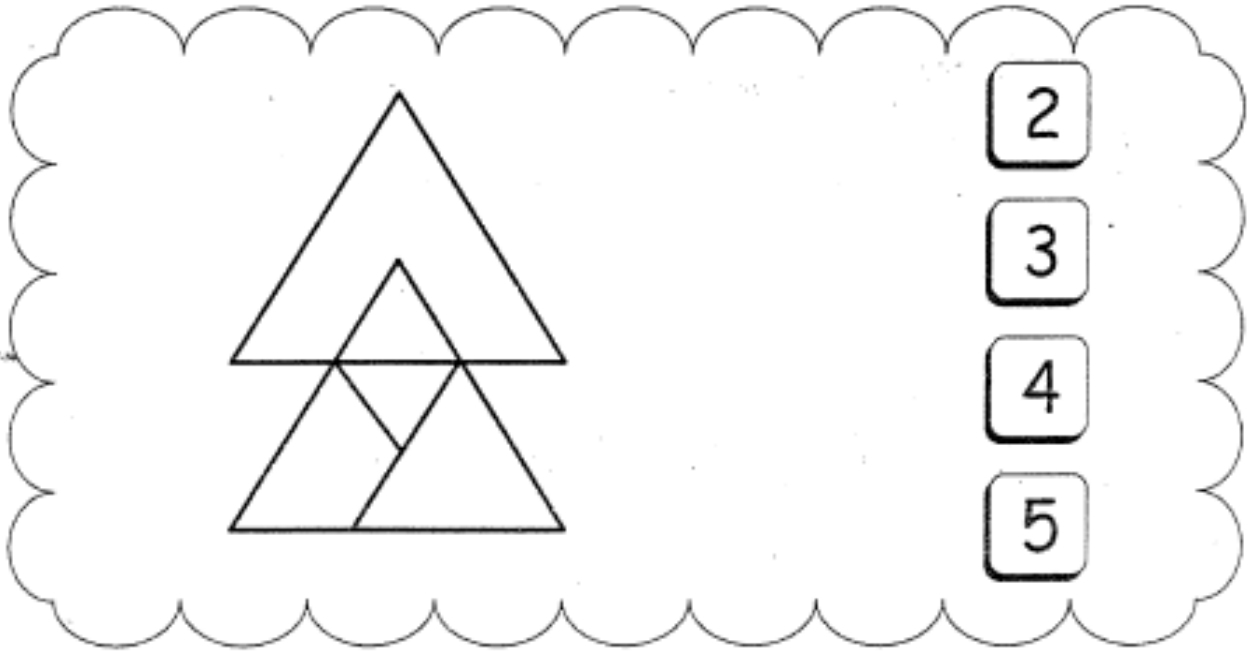

• ¿Cuántos triángulos identificas en la figura?