RELACIONES ESPACIALES

- *Observa y escribe las figuras.*
- *Dibuja las figuras del recuadro de arriba en la misma posición.*

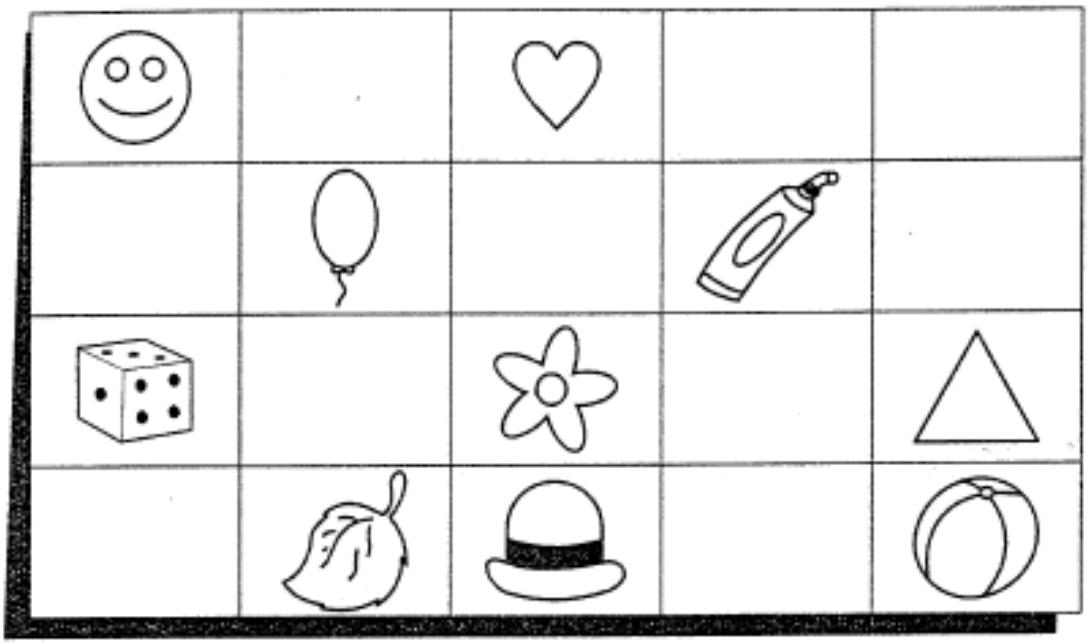

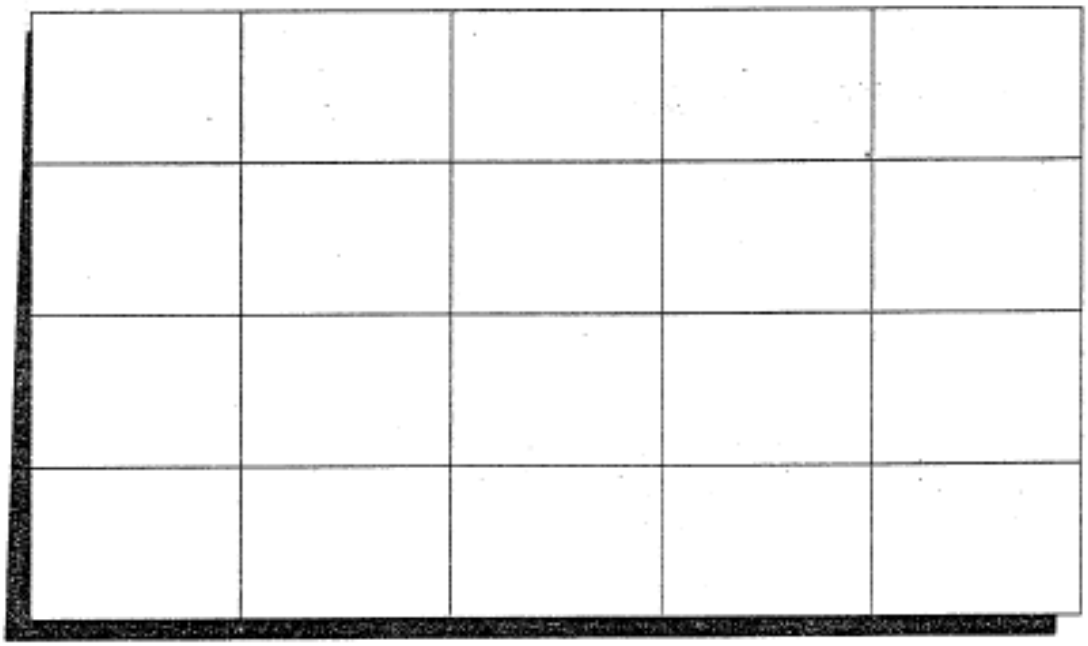

- *Reproduce las figuras en los espacios correspondientes de acuerdo al modelo.*

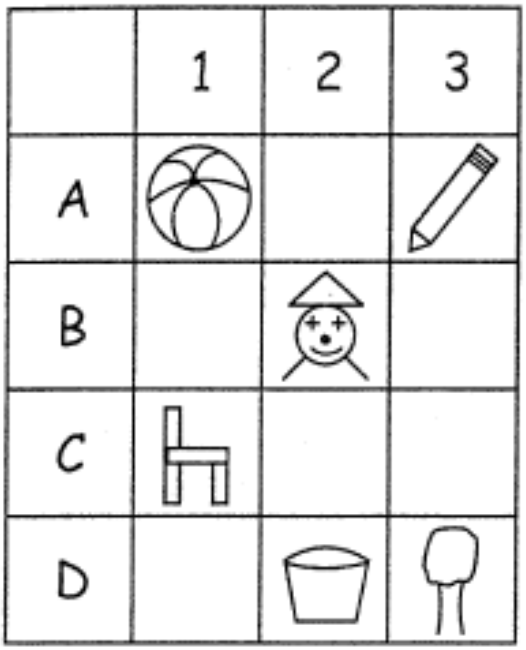

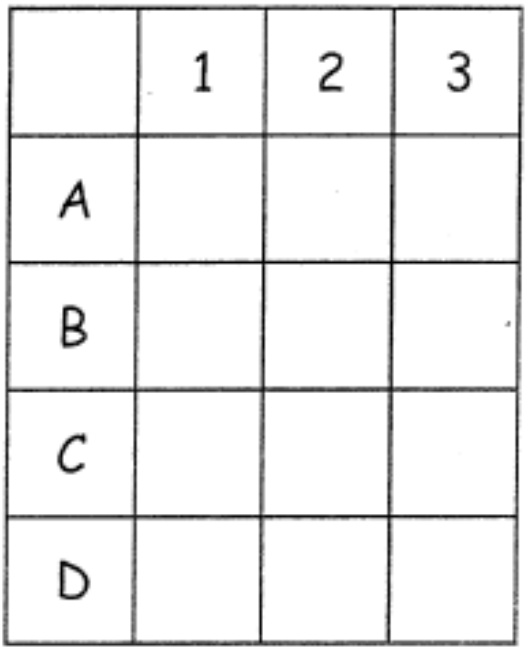

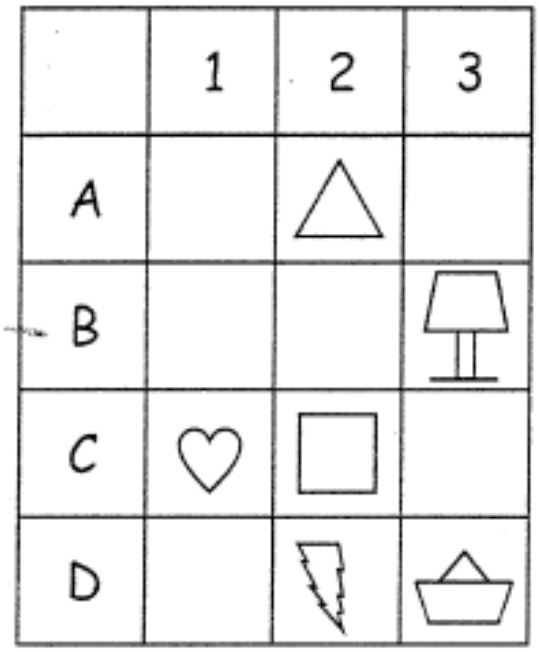

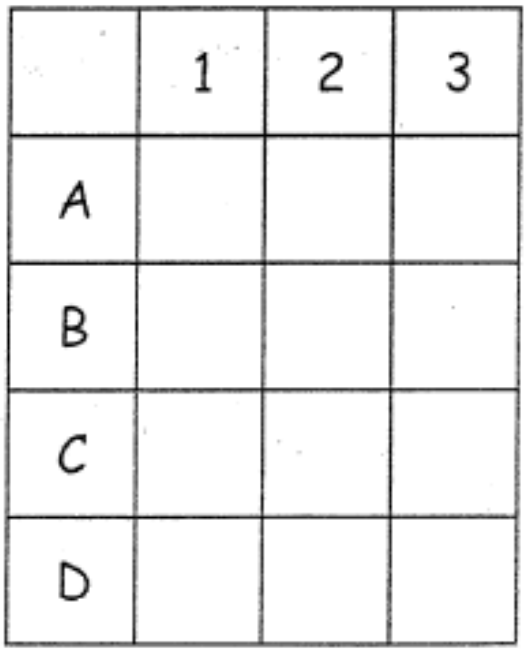