COMPARAMOS CANTIDADES

Hay tanto como...

- Traza las flechas une y observa:
  - Tantos niños como bicicletas
  - Tantas anclas como barcos
  - Tantos hombres como ómnibuses

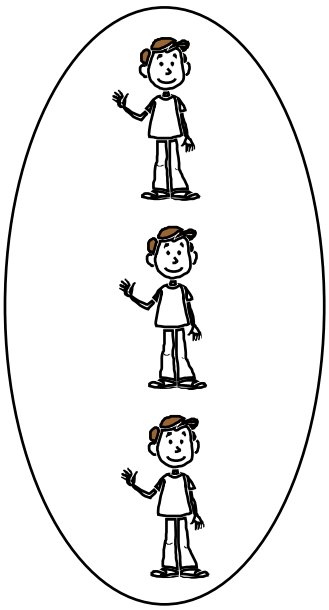

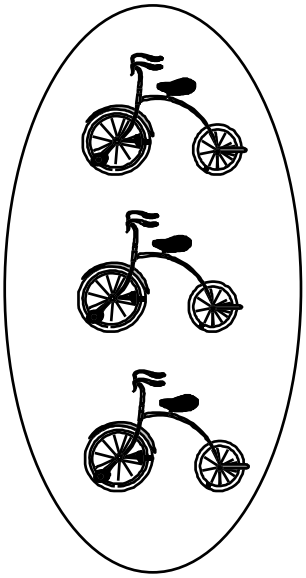

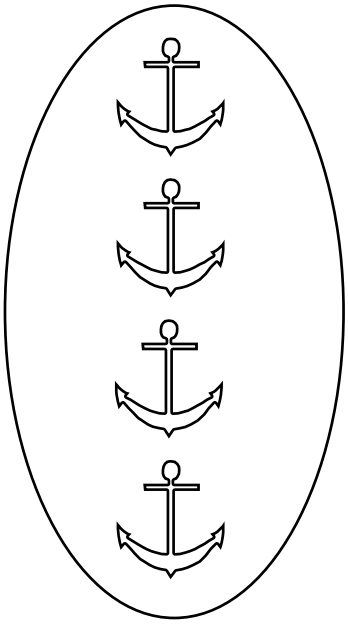

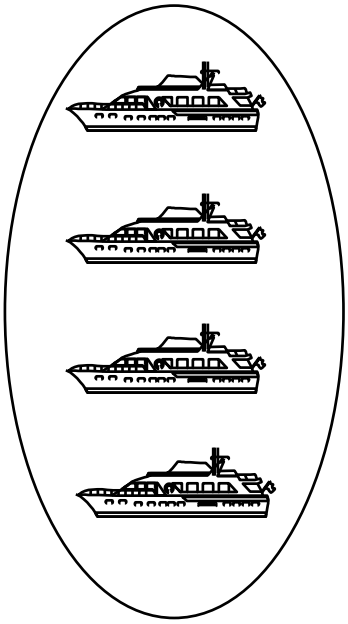

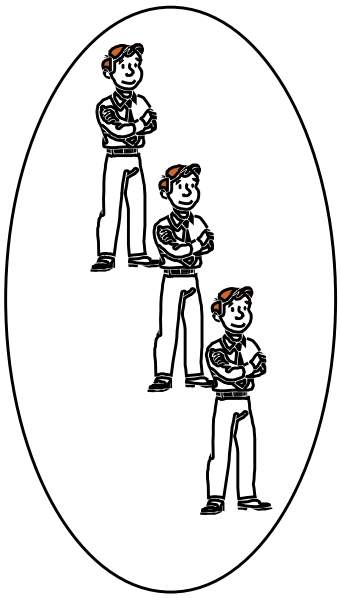

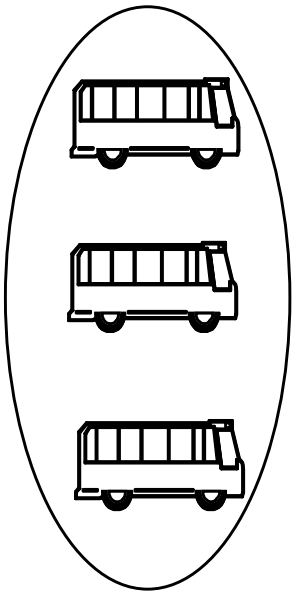

- Dibuja un globo para cada niño.

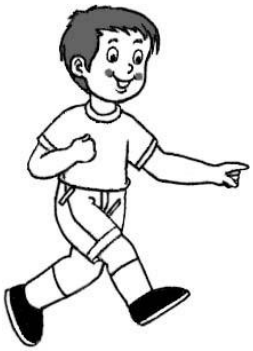

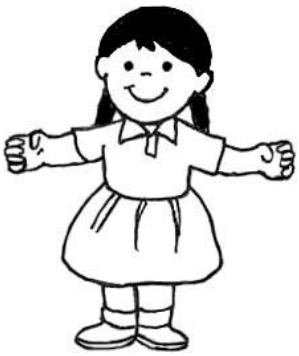

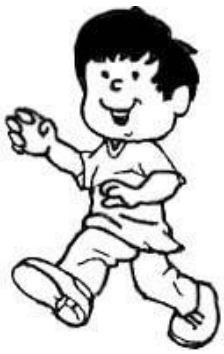

- Dibuja una manzana para cada árbol.

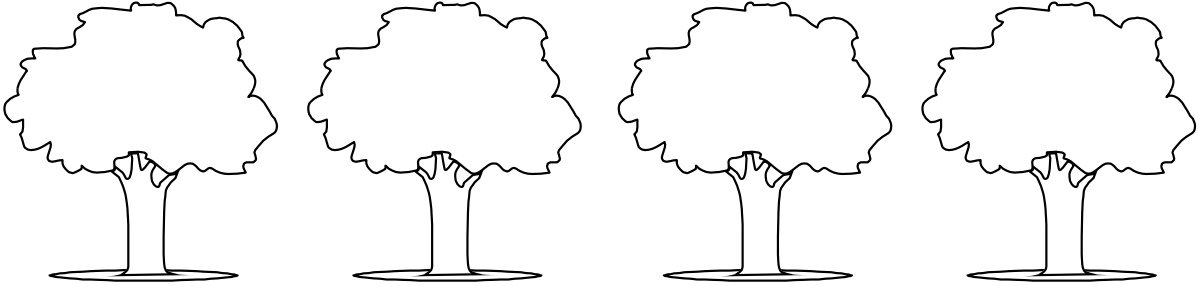

Hay más que:

1.

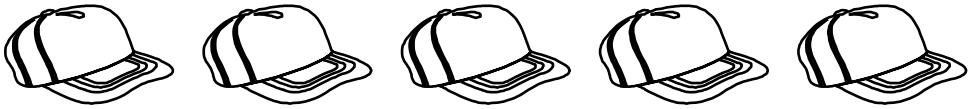

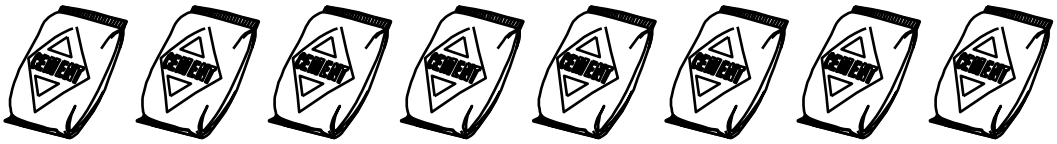

Encierra en un círculo el grupo que tiene más objetos:

2.

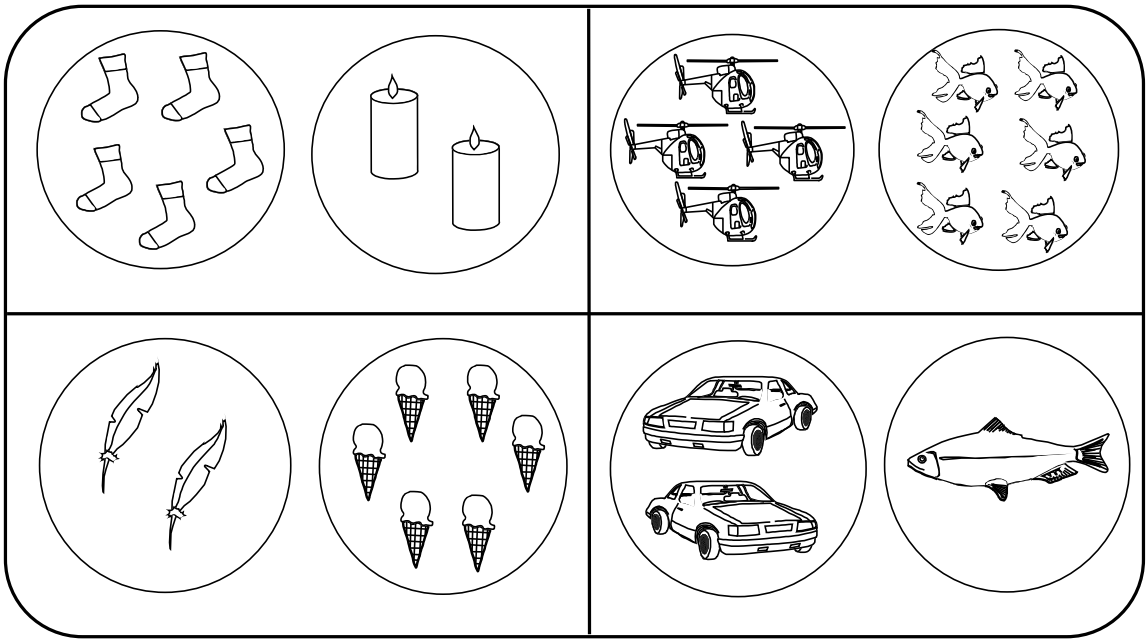

Cuenta y pinta el conjunto que tiene más elementos:

3.

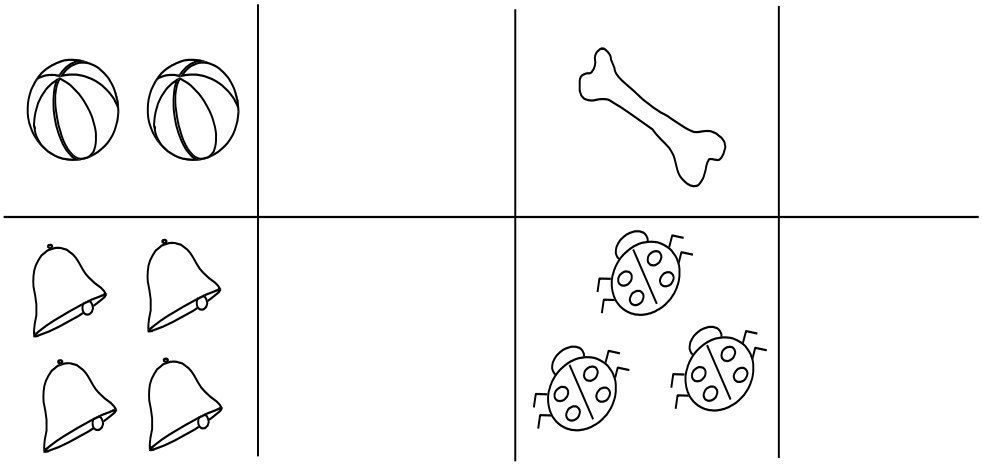

Dibuja un objeto más en el recuadro de la derecha:

Hay menos que:

1.

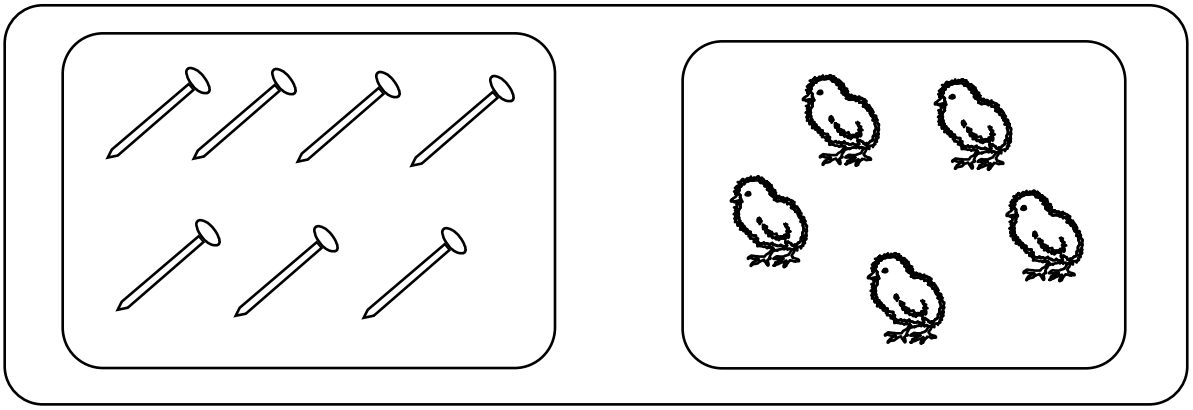

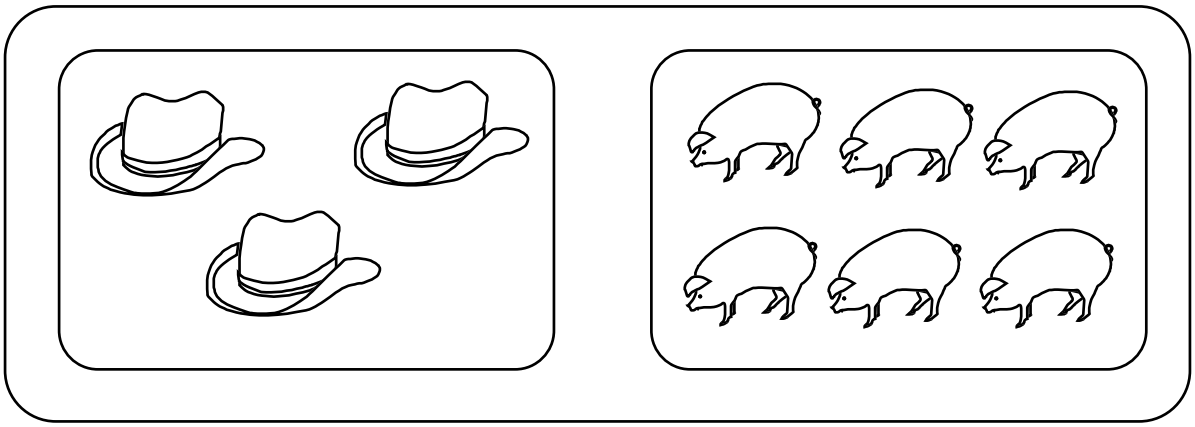

Pinta el conjunto que tiene MENOS elementos.

2.

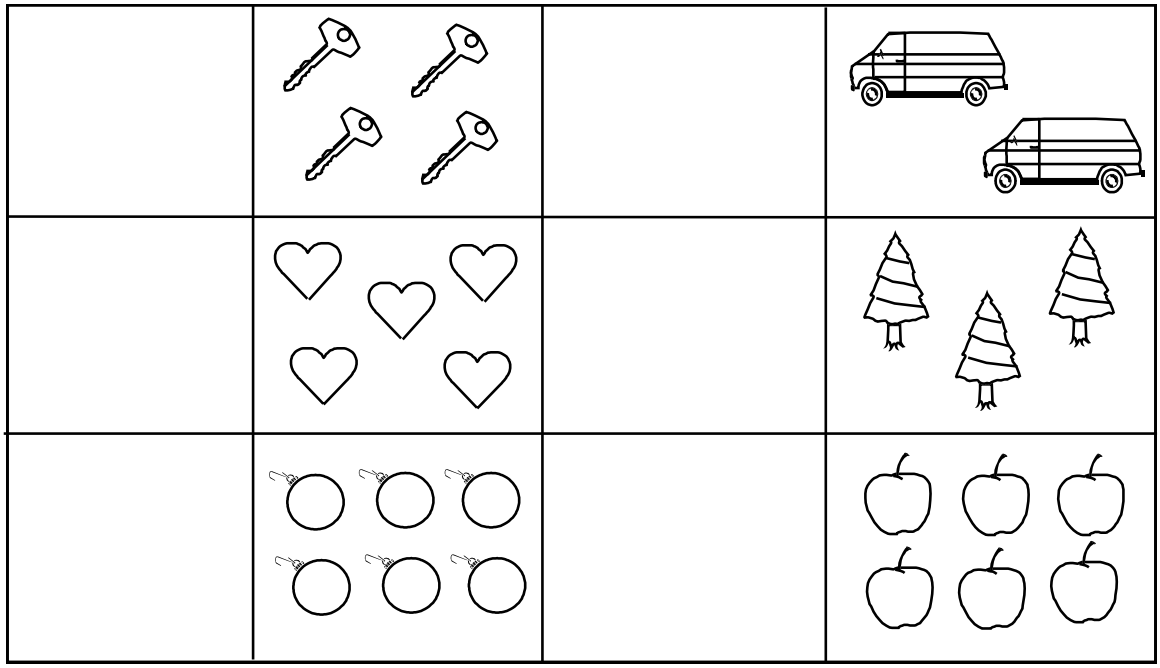

Dibuja menos elementos en el recuadro de la izquierda:

3. Dibuja según indica:

menos **más**

4. Dibuja 1 menos y 2 más:

1 menos (–) **2 más (+)**

5. Marca la respuesta correcta:

a) Si tengo 3 y agrego 2 más, hay:

a) 5 b) 4 c) 6

b) Si tengo 2 y le quito 2 menos, hay:

a) 1 b) 0 c) 2

c) Si tengo 5 y le agrego 3 más, hay:

a) 6 b) 7 c) 8

d) Si tengo 1 y le quito 1 menos, hay:

a) 1 b) 0 c) 2

6. Hacemos gimnasia mental:

a) Víctor tiene 4 canicas, Marcelo tiene 2 canicas y Kevin tiene menos canicas que Víctor pero más que Marcelo. ¿Cuántas canicas tiene Kevin?

Respuesta: …….

b) Ximena tiene 6 manzanas y Valeria tiene 4 manzanas. Si Rosario tiene más manzanas que Valeria, pero menos que Ximena. ¿Cuántas manzanas tiene Rosario?

Respuesta: ……

c) María Fe tiene 7 peras y Rodrigo tiene tantas peras como tiene María Fe. ¿Cuántas tiene Rodrigo?
Respuesta: ……

d) Jorge tiene 3 lápices y Steve un lápiz más que Jorge. ¿Cuántos lápices tiene Steve?

Respuesta: ……

TAREA DOMICILIARIA

1.

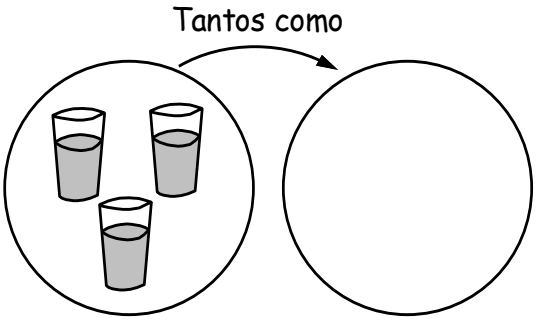

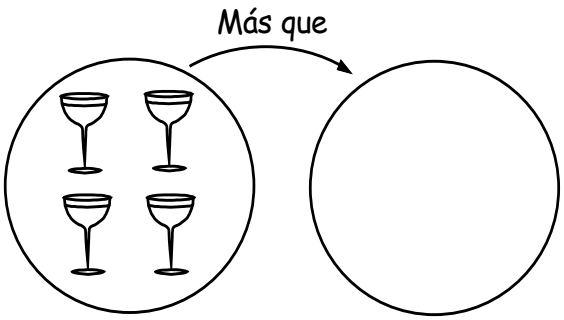

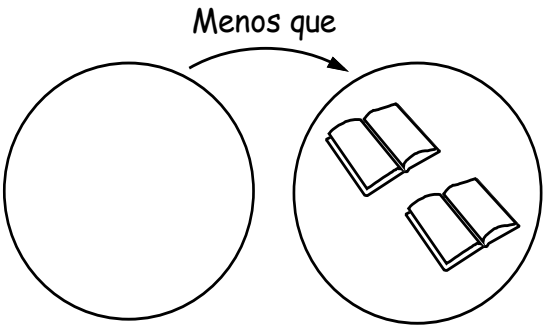

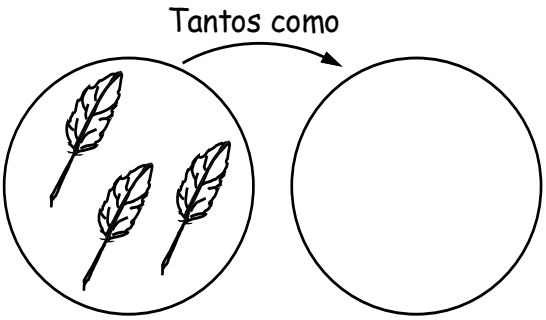

Dibuja según indica:

2. Dibuja según indica:

(-) MENOS		(+) MÁS
	△ △ △ △ △	
	○ ○ ○	
	□ □ □ □ □ □	
	▭ ▭ ▭ ▭	
	◇	