LA DECENA

Un conjunto de 10 elementos se llama Decena.

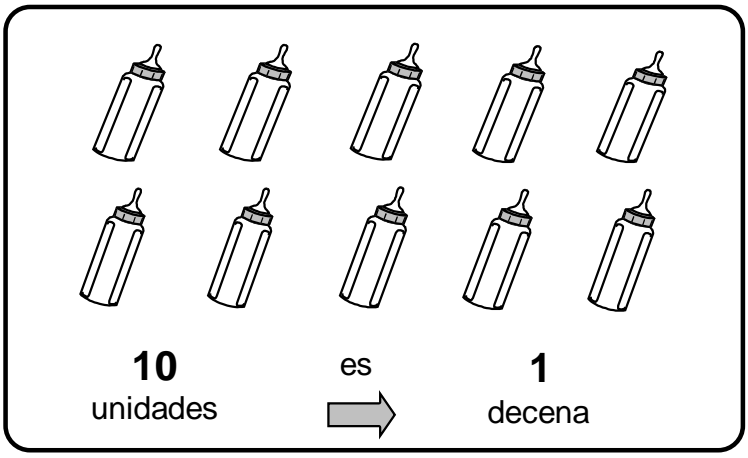

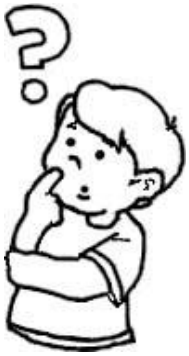

Observa y cuenta:

1.

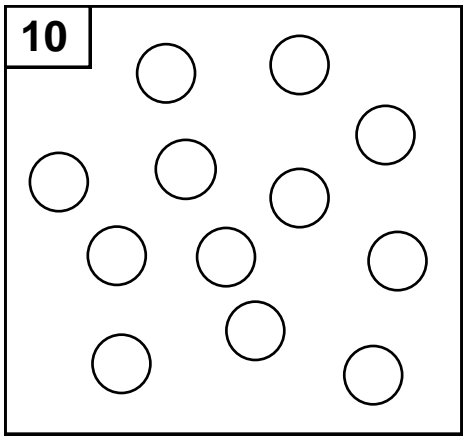

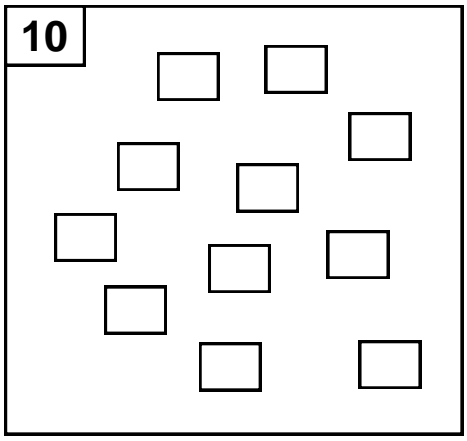

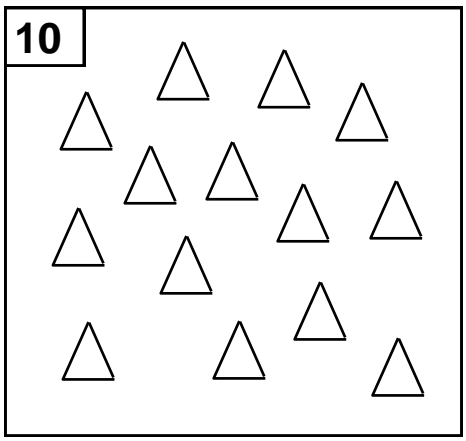

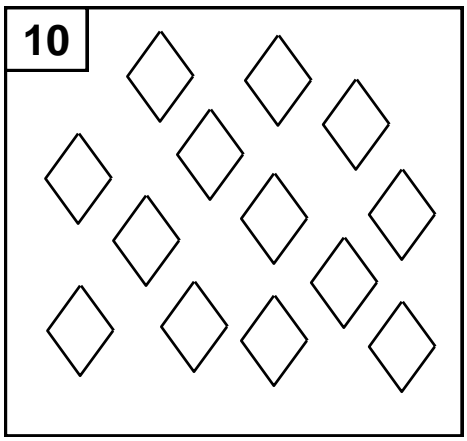

Cuenta y rodea una decena.

Dibuja

Una decena de lápices.

Una decena de árboles.

Una decena de pelotas

Una decena de pollitos

¿CUÁNTAS DECENAS HAY?

Encuentra lo que se te indica:

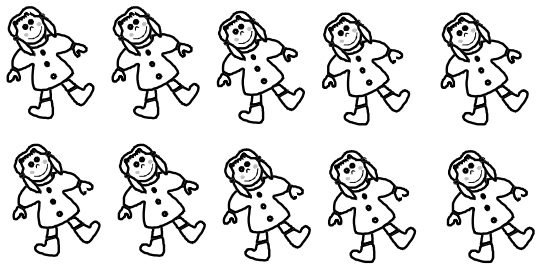

Una decena de muñecas

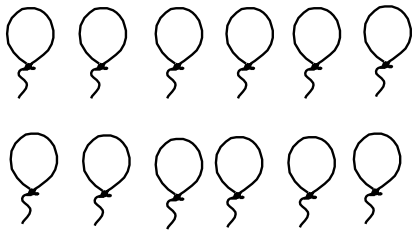

10 globos

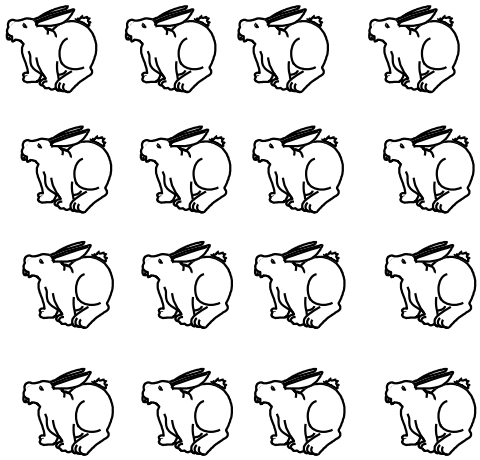

10 conejos

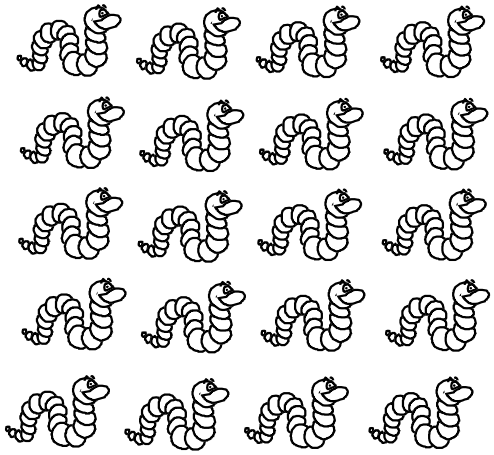

Una decena de gusanitos

- Forma decenas y escribe el numeral:

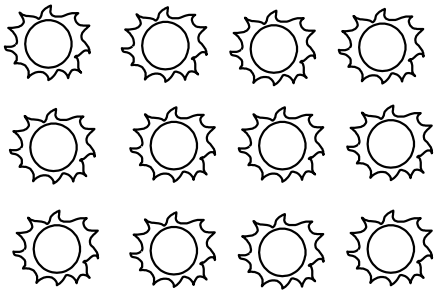

____ decenas ___ unidades

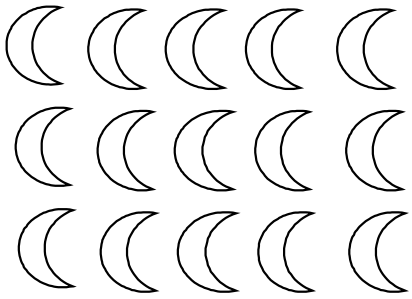

___ decenas ___ unidades

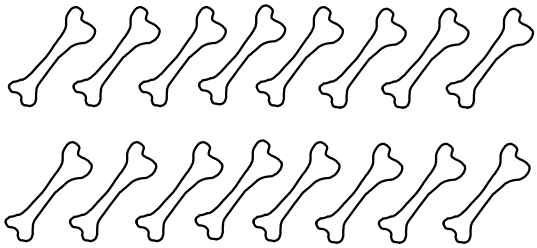

___decenas ___ unidades

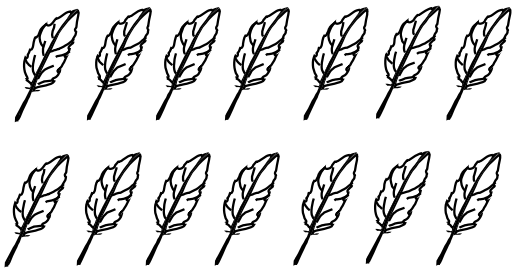

___ decenas ___ unidades