NÚMEROS DEL 1 AL 9

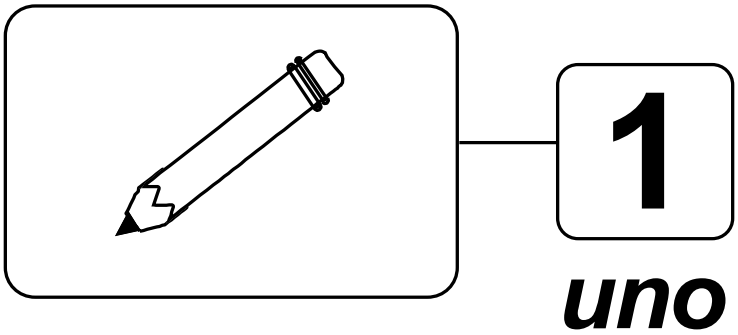

1. Escribe el número 1

1	1		1										

2.

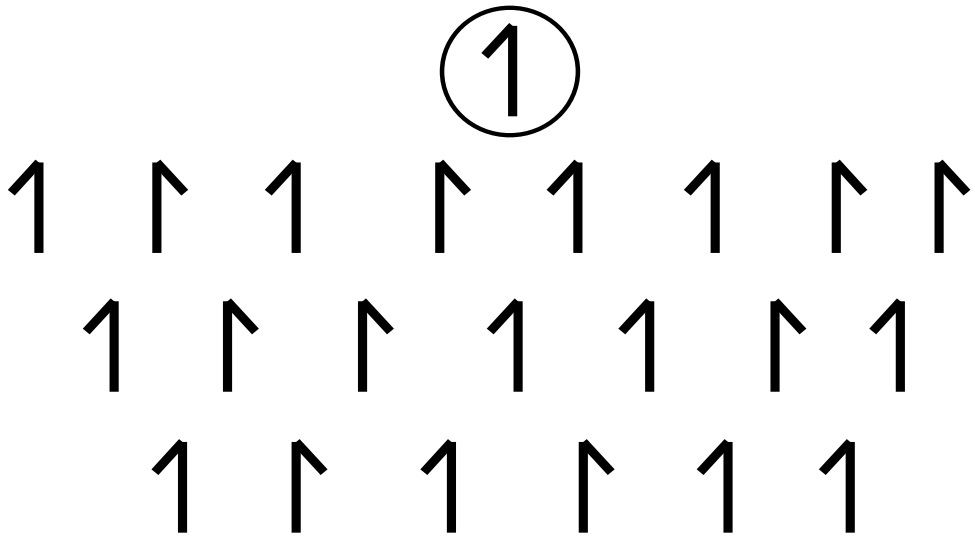

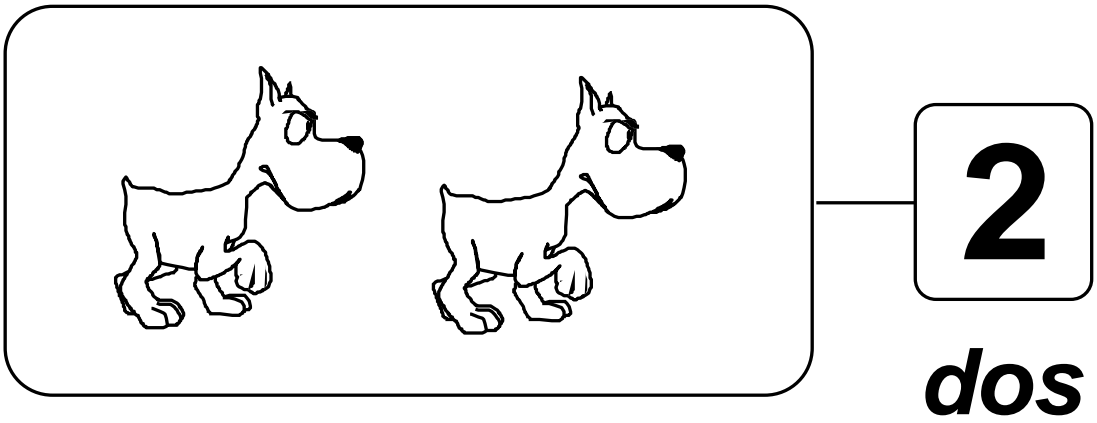

Encierra el 1 que está en posición correcta:

1. Escribe el número 2:

2	**2**	**2**								

2.

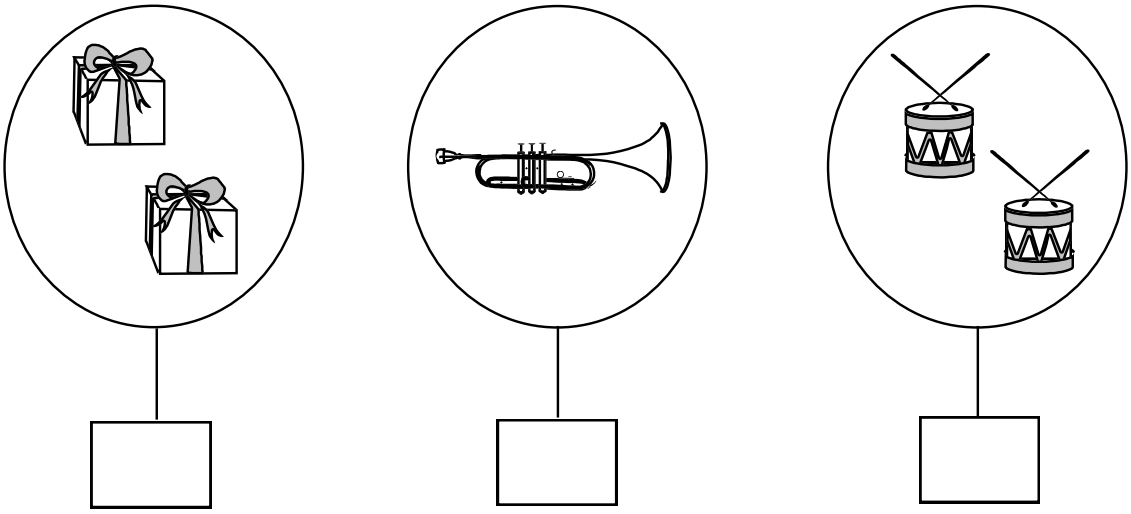

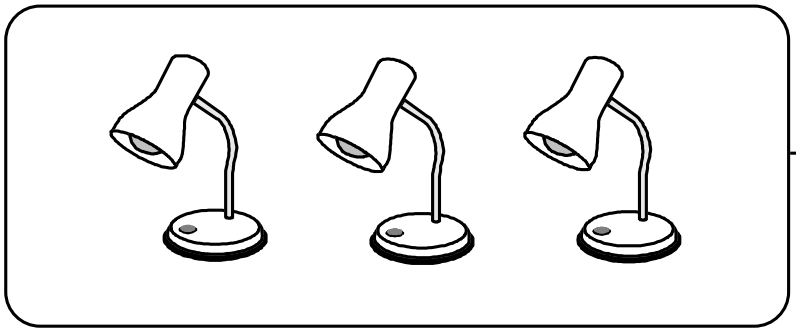

Cuenta y escribe según el número.

3

Tres

1. Escribe el número 3.

3	**3**	**3**										

2.

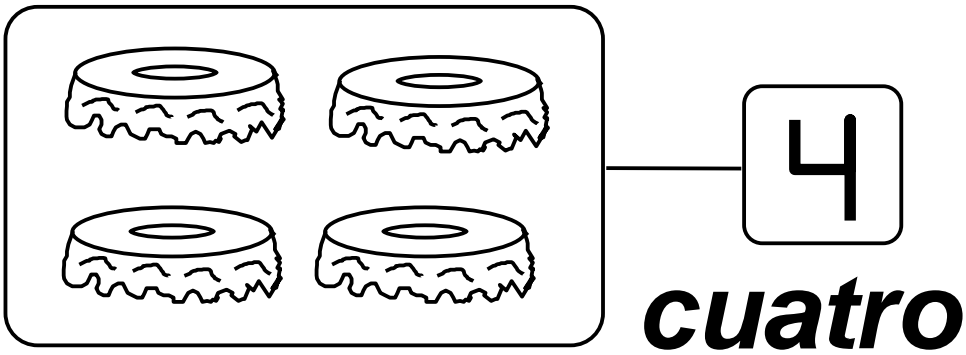

Encierra el número 3 que está en posición correcta

3

Ɛ Ɛ 3 Ɛ 3 Ɛ Ɛ 3

Ɛ 3 Ɛ Ɛ 3 3 Ɛ

3 3 Ɛ 3 Ɛ Ɛ Ɛ 3

1. Escribe el número 4.

4	4	**4**							

2.

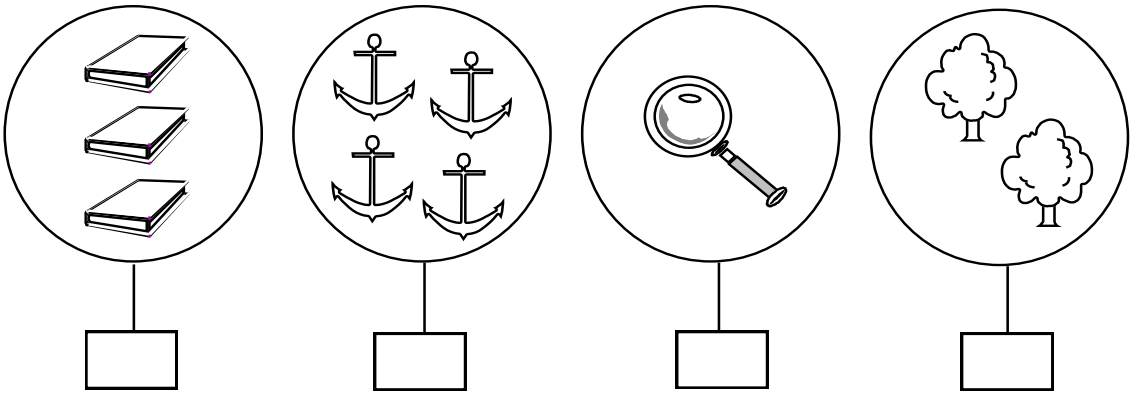

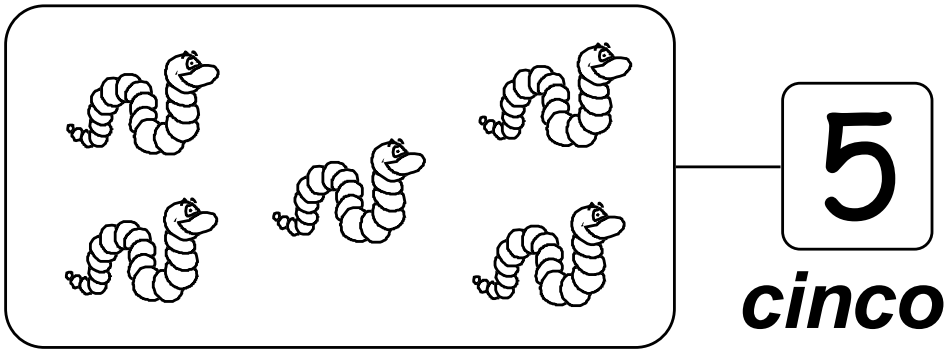

Cuenta y escribe el número

1. Escriba el número 5.

5	**5**	**5**						

2.

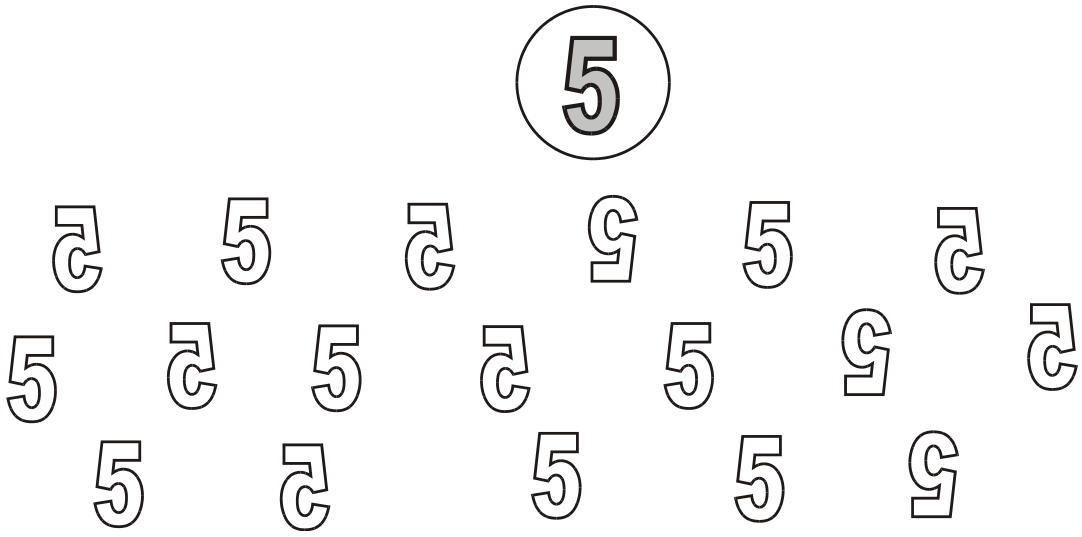

Encierra el número 5 que está en posición correcta:

3.

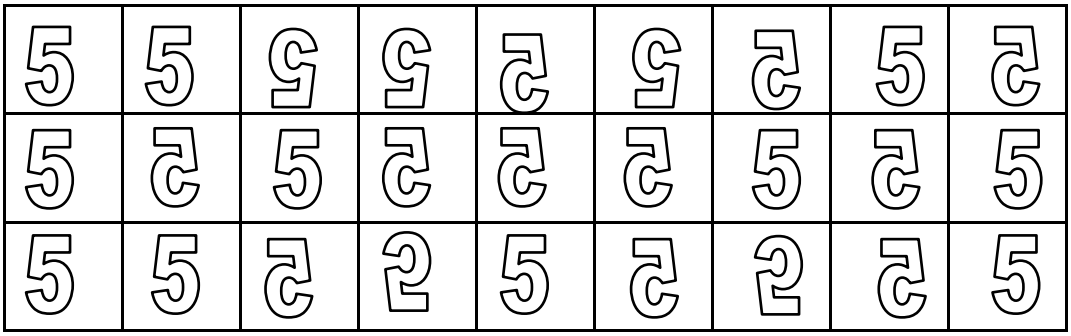

Pinta el número cinco que está en posición correcta:

4.

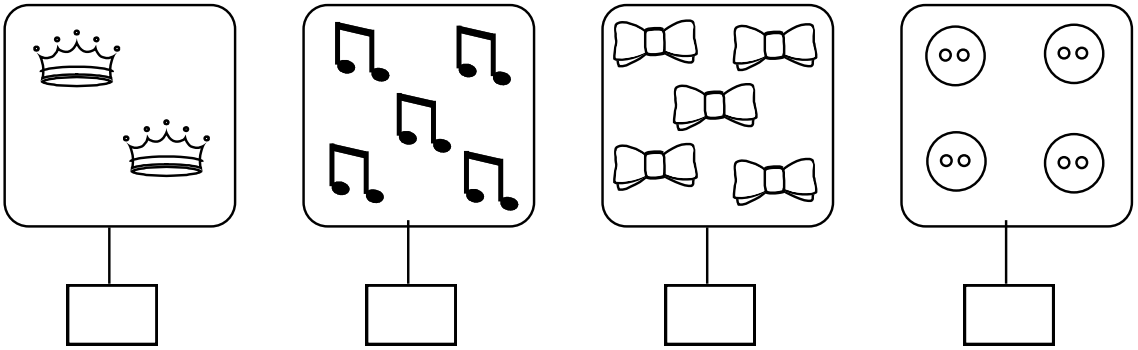

Escribe el número que corresponde en cada uno de los conjuntos.

5.

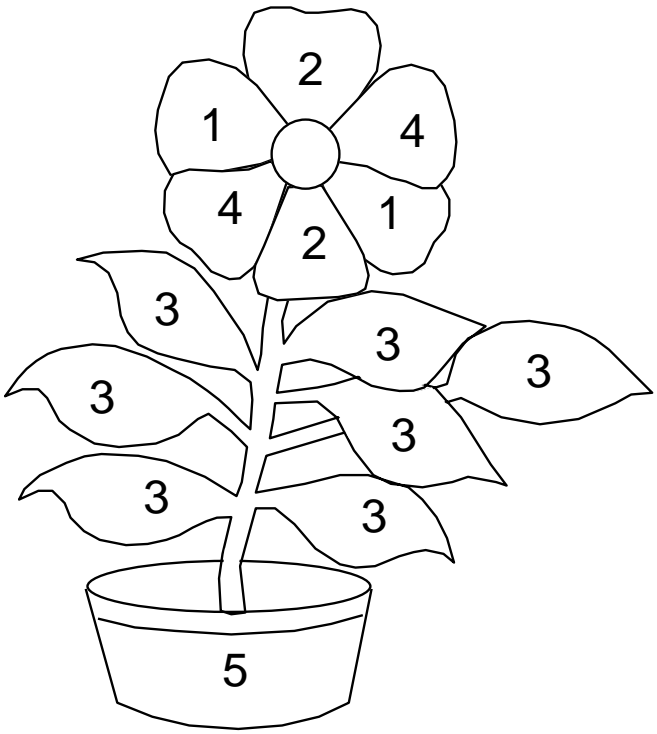

Pinto de acuerdo a lo que me indican los números.

ROJO: 1

AMARILLO: 2

VERDE: 3

AZUL: 4

ROSADO: 5

Práctica de clase

1.

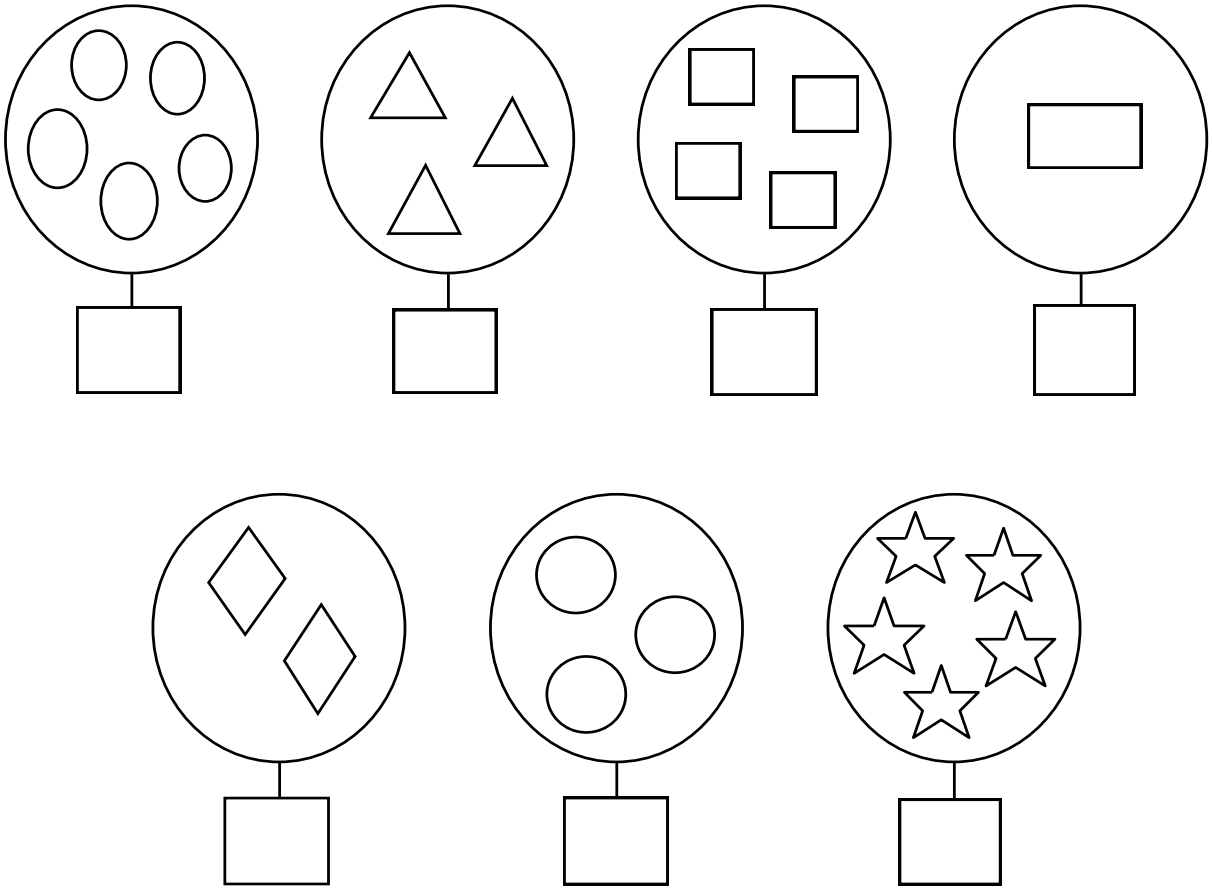

Cuenta y escribe el número.

2.

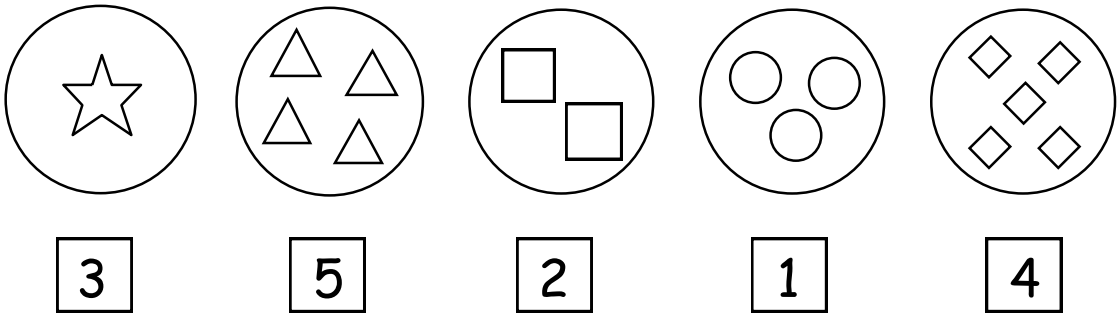

Une con una línea el conjunto con el número que le corresponde:

3. Colorea tantos cuadros como indica el número:

4								
1								
3								
5								
2								

4. Marca la respuesta correcta:

1) Es correcto:

a) ⊇ b) 5 c) N.a.

2) Número que está antes del 4:

a) 2 b) 5 c) 3

3) Número que está después del 2:

a) 1 b) 3 c) 6

4) Es incorrecto:

a) 3 b) ∋ c) N.a.

TAREA DOMICILIARIA

1. En tu cuaderno recorta y pega figuras formando conjuntos de 1, 2, 3, 4 y 5 elementos.

2.

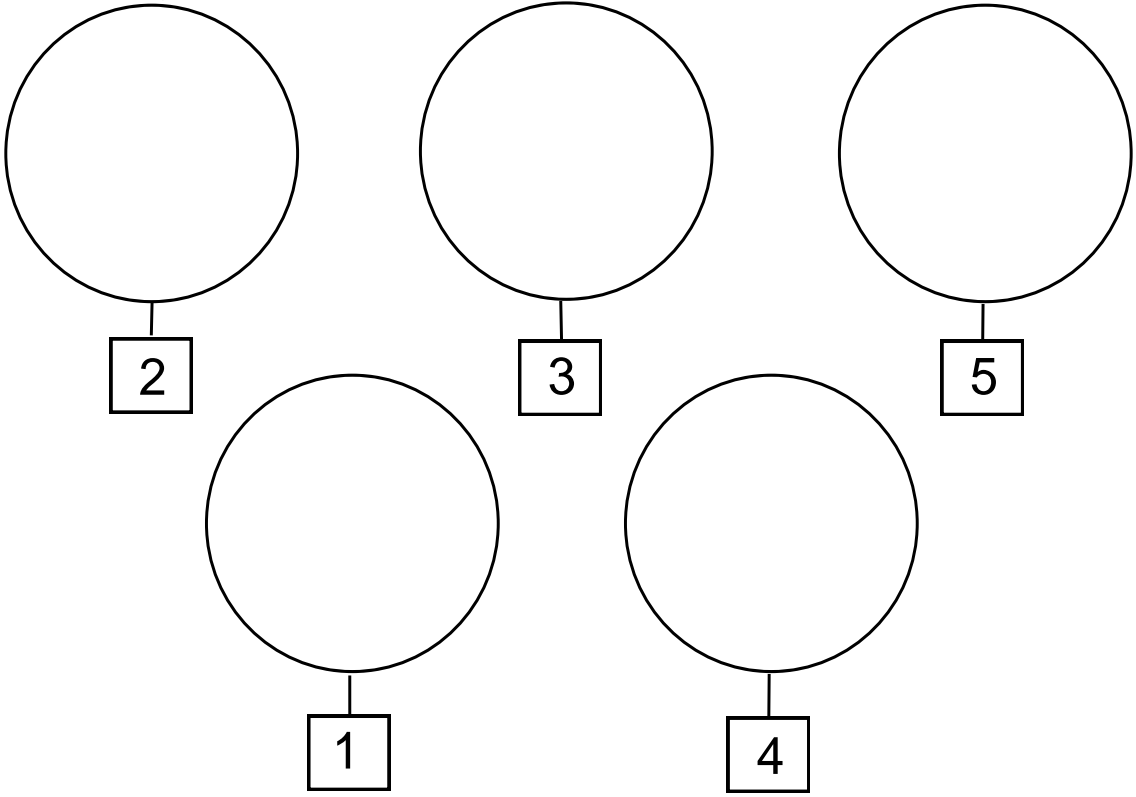

Dibuja según indica los conjuntos:

3.

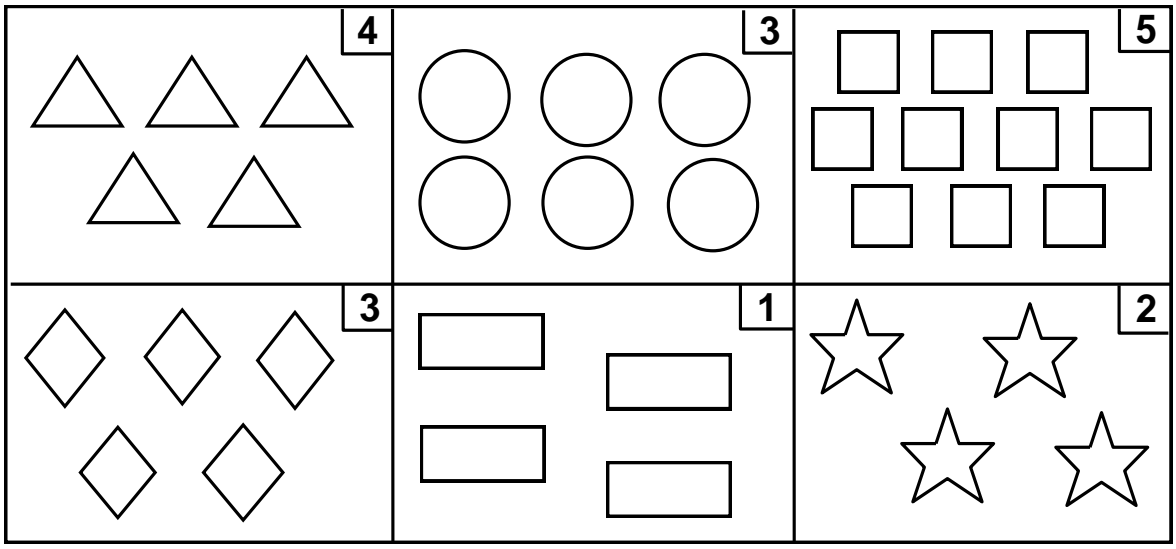

Pinta según el número que indica.

Hacemos gimnasia mental:

a) Renato compra 5 lápices y vende más de 2 lápices, pero menos de 4. ¿Cuántos lápices vende Renato?

Respuesta: …….

b) María tiene 5 años y Sofía uno menos que María y un año más que Rosa. ¿Cuáles son las edades de Sofía y Rosa?

Respuesta: Sofía ……. años y Rosa …….. años

c) Se tiene 2 conjuntos de 7 perritos y 5 gatitos. ¿Cuál es el conjunto de mayor número de elementos y cuál de menor?

Respuesta:

d) Dibuja un conjunto que tenga más de 3 elementos, pero menos que 5.

e)

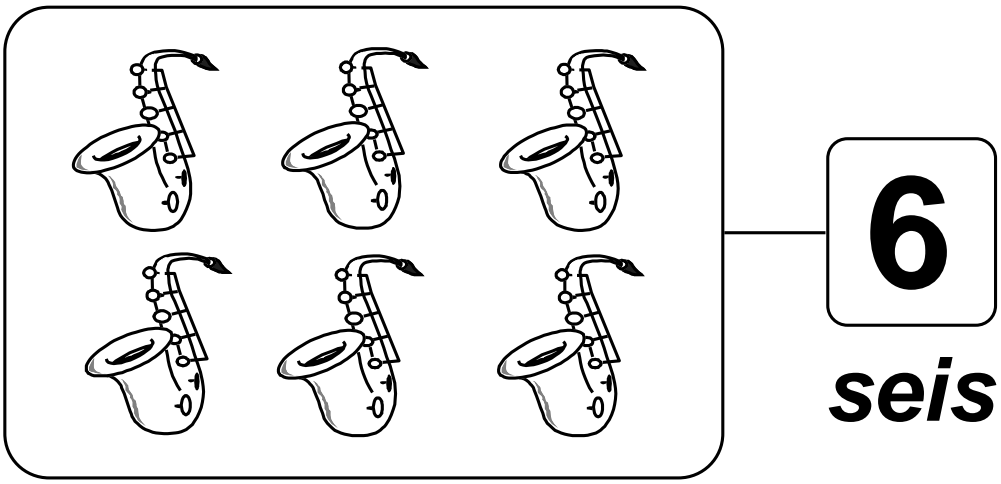

Dibuja un conjunto formado por tres cuadrados y dos triángulos.

1. Escribe el número 6.

6	6	6						

2.

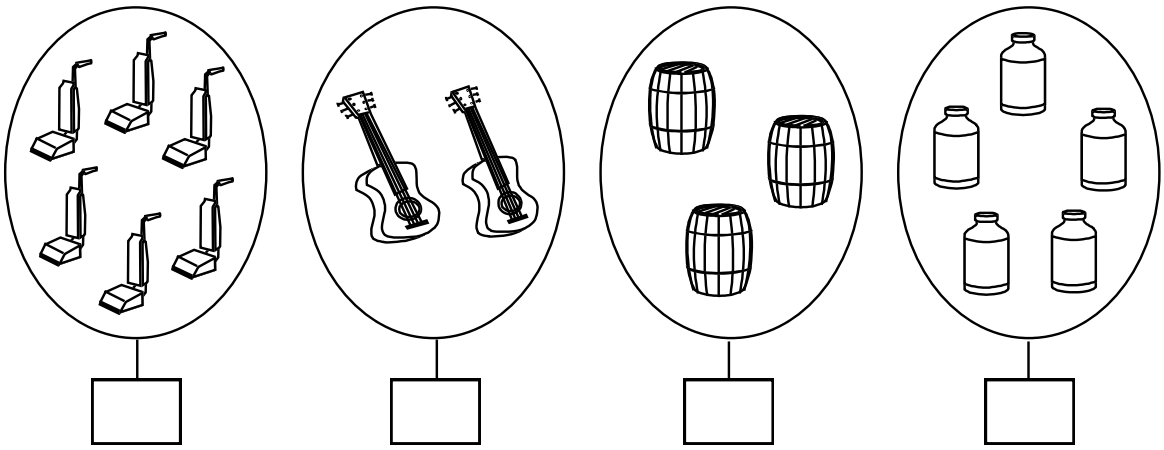

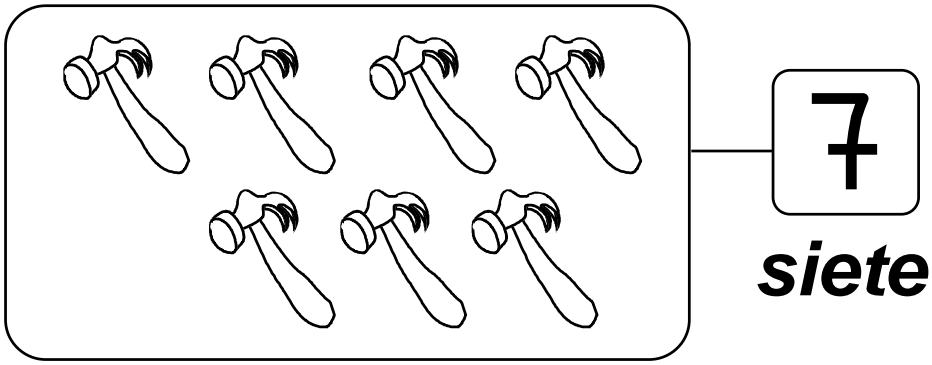

Cuenta y escribe el número.

1. Escribe el número 7.

7	7	7								

2.

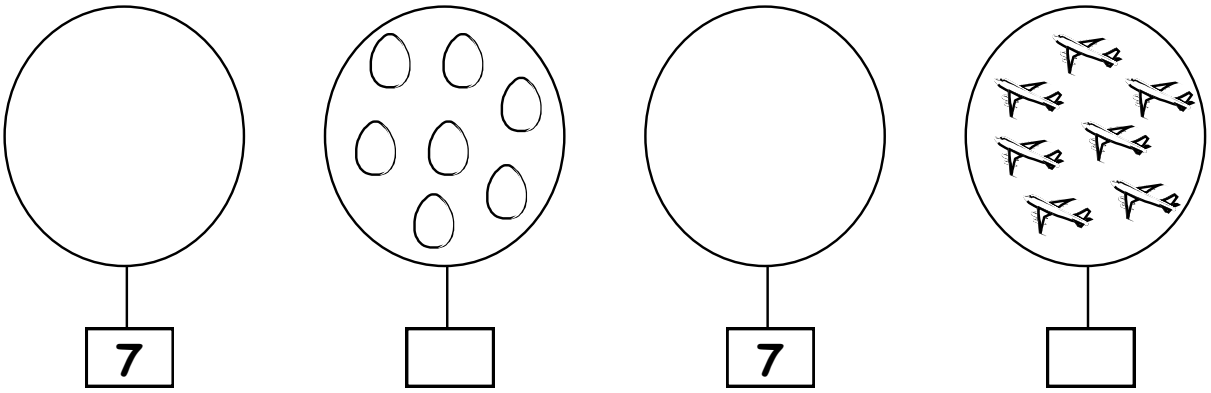

Dibuja y escribe el número.

3.

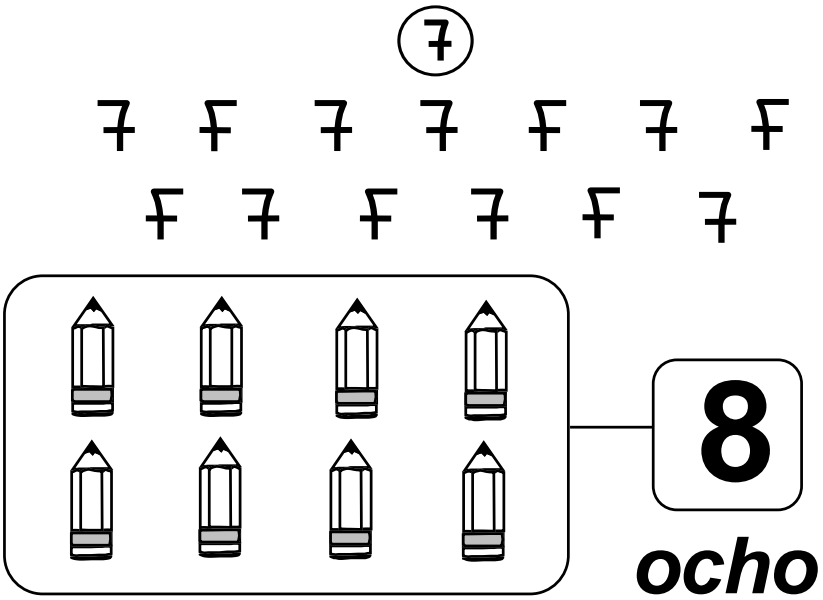

Encierra el número 7 que está en posición correcta.

1. Escribe el número 8.

8	8	8							

2.

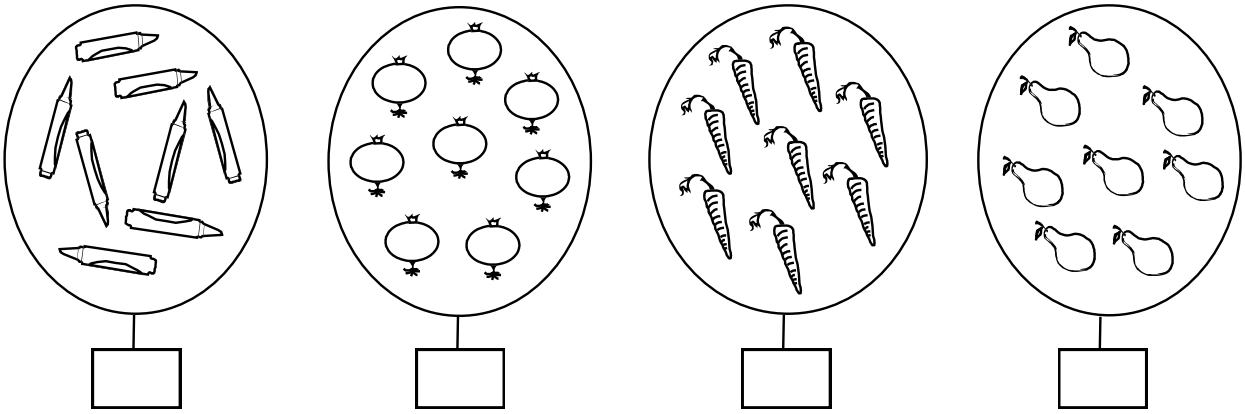

Cuenta y escribe el número.

3.

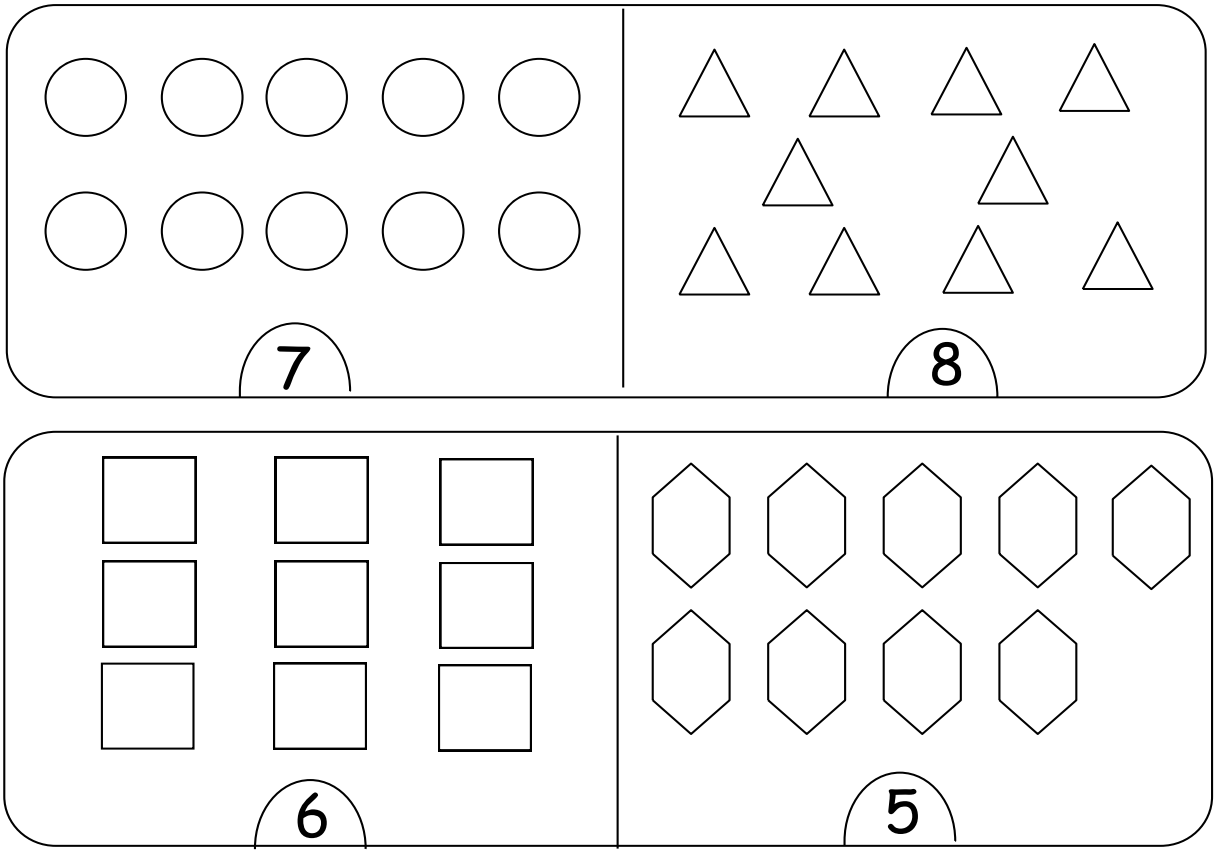

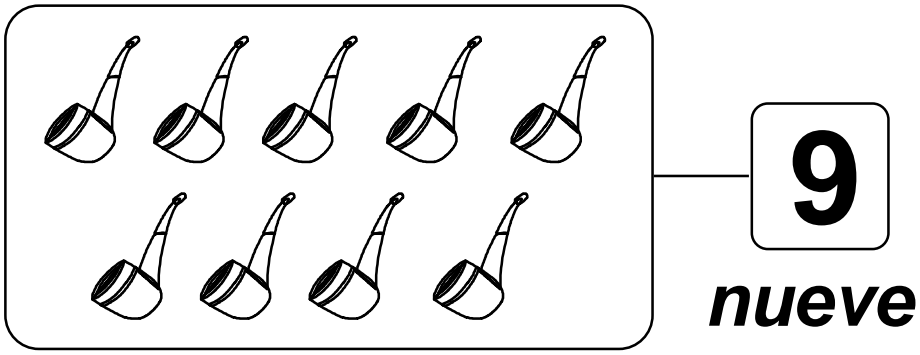

Colorea el número de figuras que se indica.

1. Escribe el número 9.

9	9	9						

2.

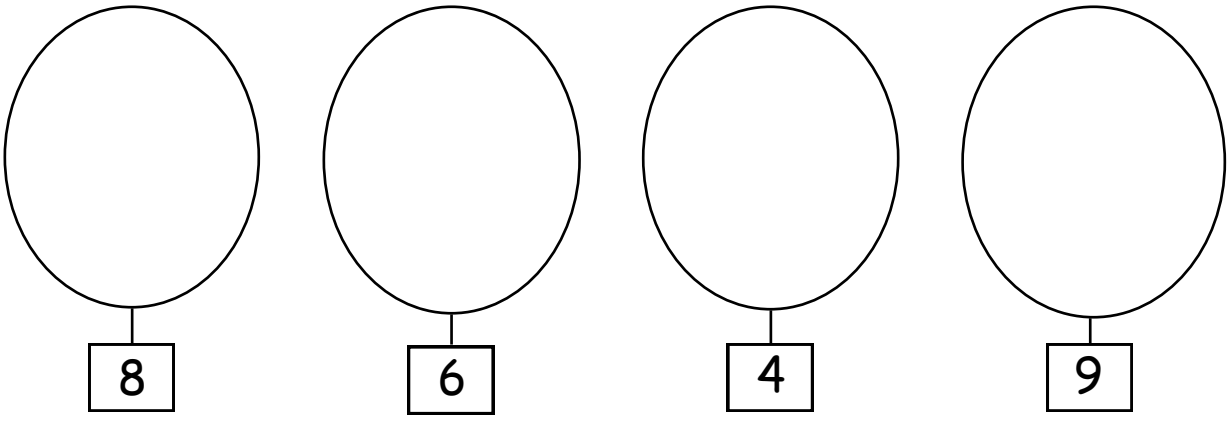

Dibuja según indica el número.